LOGICLAB
Where Curiosity Leads to Discovery

BÀI TẬP TIỀN TIỂU HỌC

BÉ VUI HỌC TOÁN

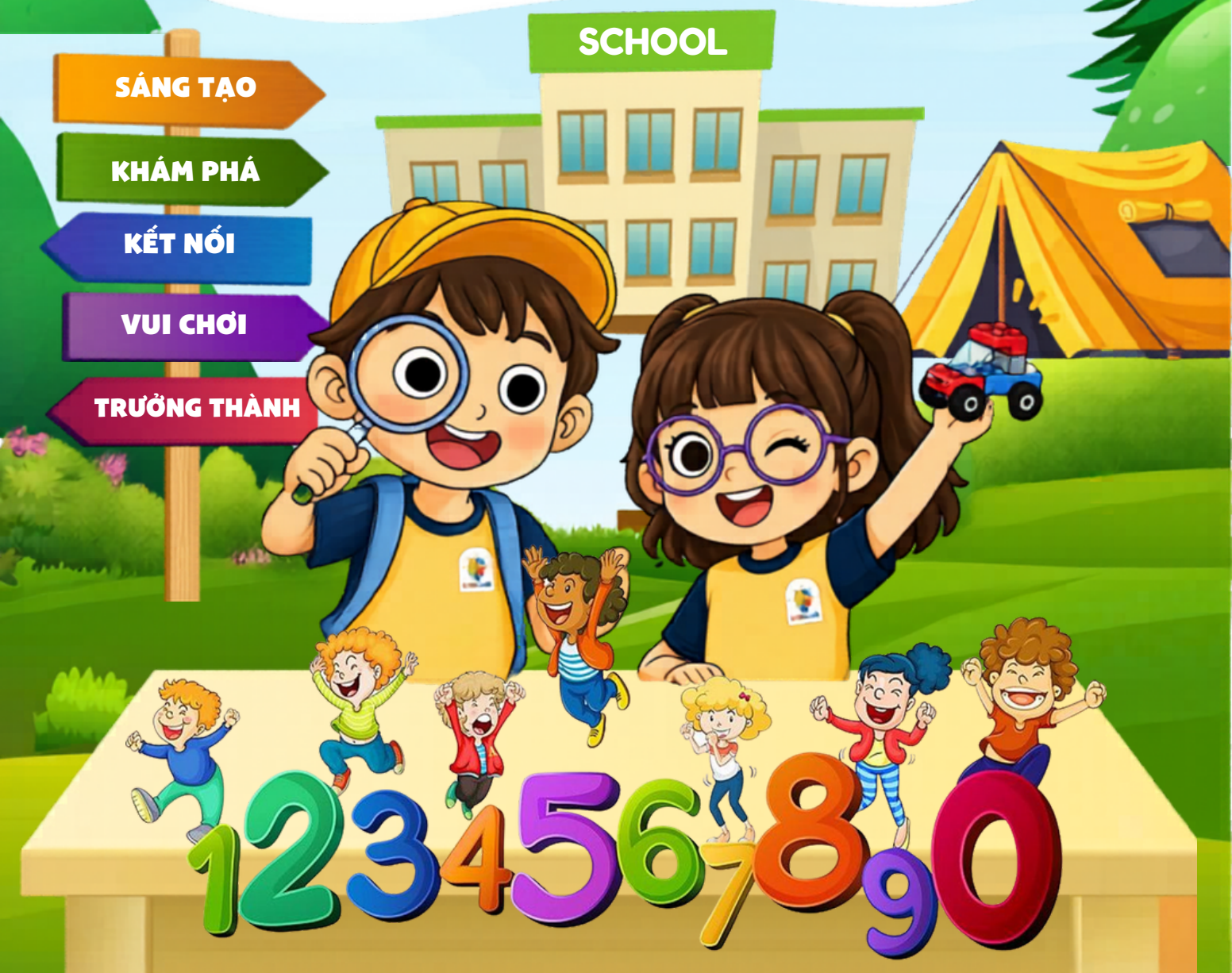

PHẦN 1: BÉ LÀM QUEN VỚI CÁC SỐ TỪ 1 ĐẾN 10

Bài 1: BÉ LÀM QUEN VỚI SỐ 1

1

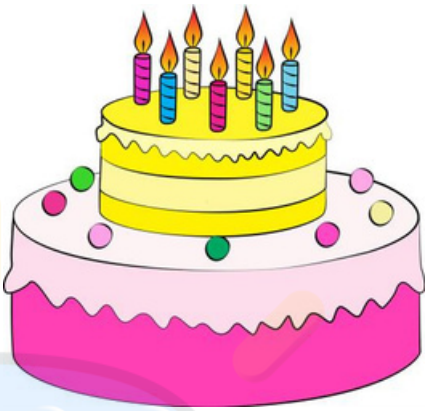

Số một

Một cái bánh sinh nhật

1 1 1 1 1 1 1 1

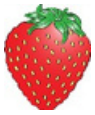

Bé hãy nối số 1 với hình có số lượng tương ứng.

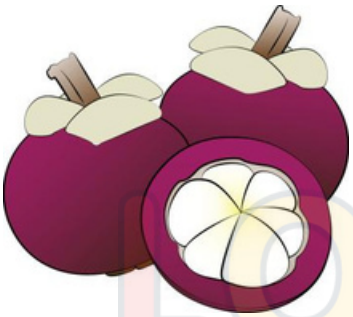

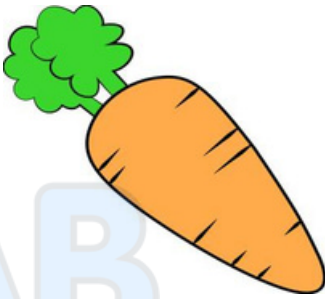

1

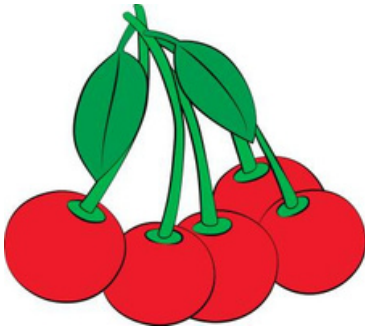

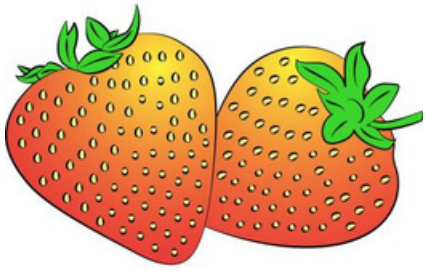

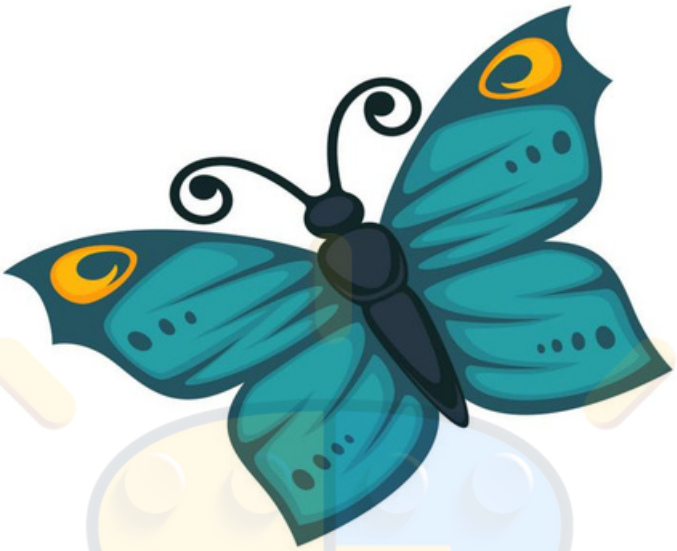

Có …….con bướm?

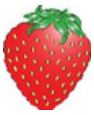

Bé tập tô số 1

Bài 2: BÉ LÀM QUEN VỚI SỐ 2

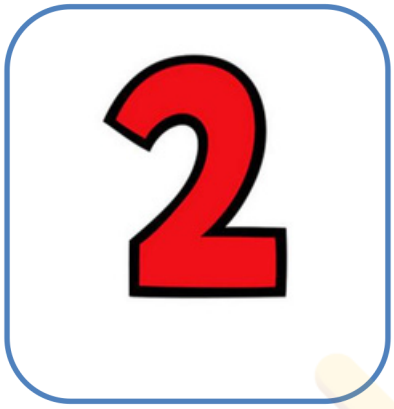

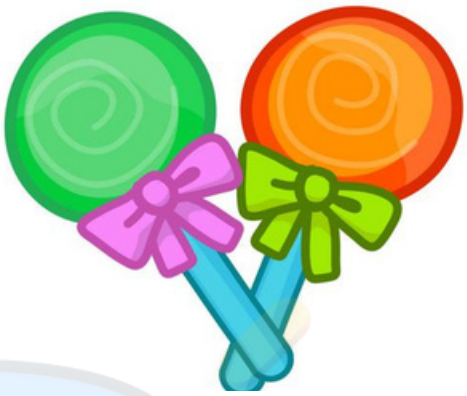

Sốhai

Hai cái kẹo mút

2 2 2 2 2 2 2

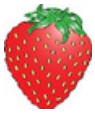

Bé hãy nối số 2 với hình có số lượng tương ứng.

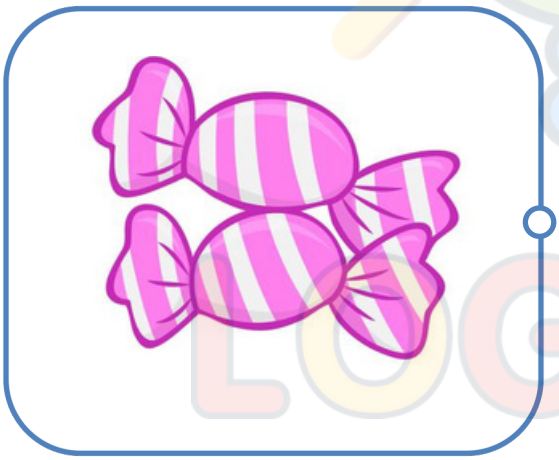

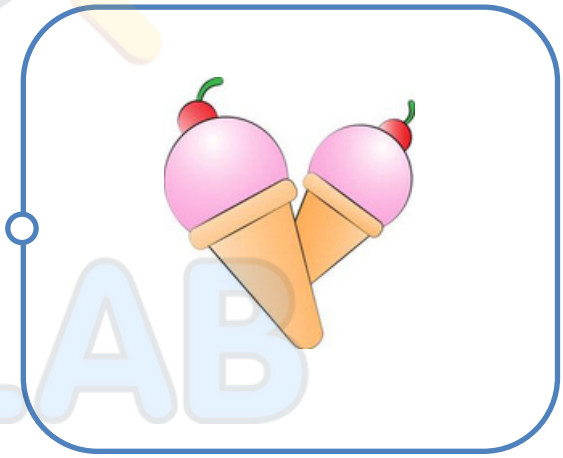

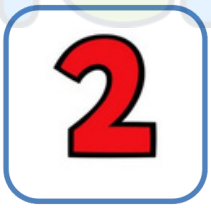

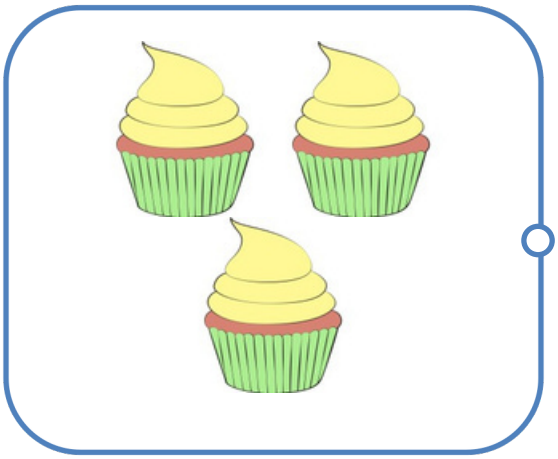

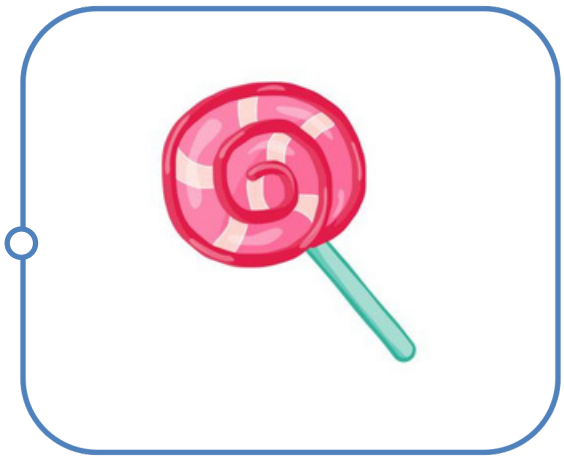

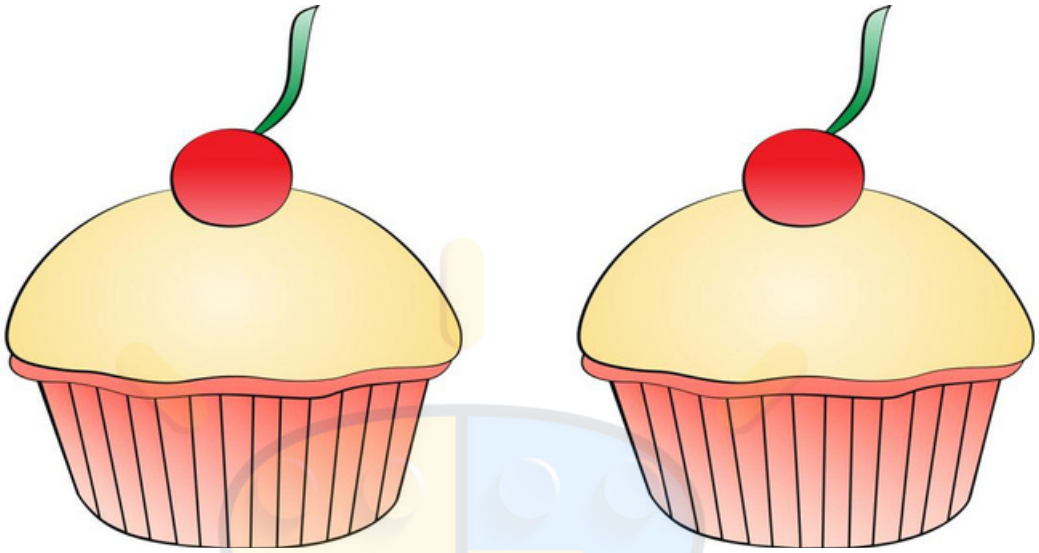

Có …….cái bánh ngọt?

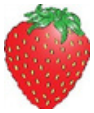

Bé tập tô số 2

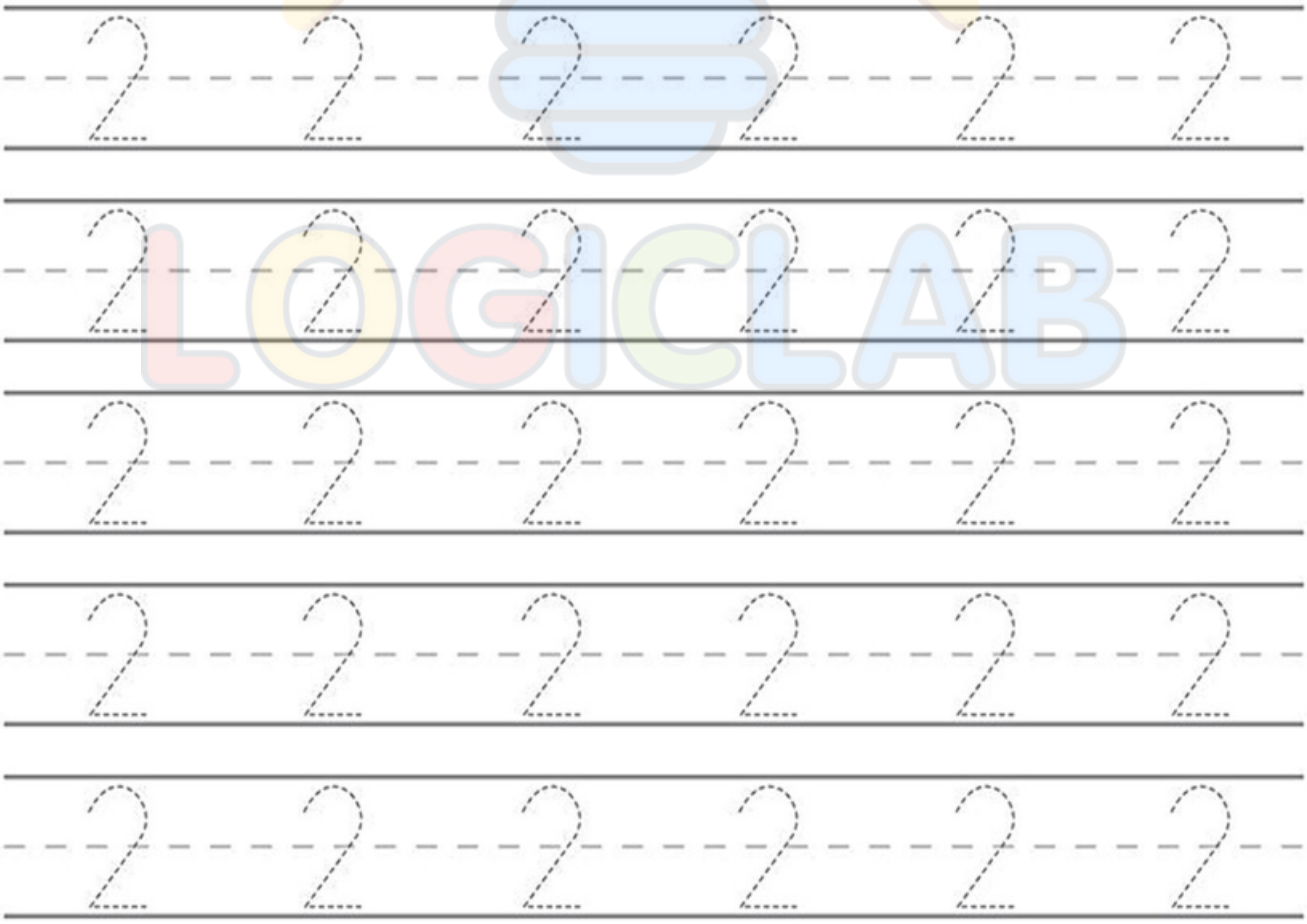

Bài3:BÉ LÀM QUEN VỚI SỐ3

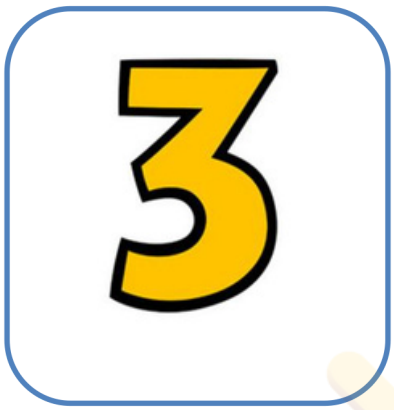

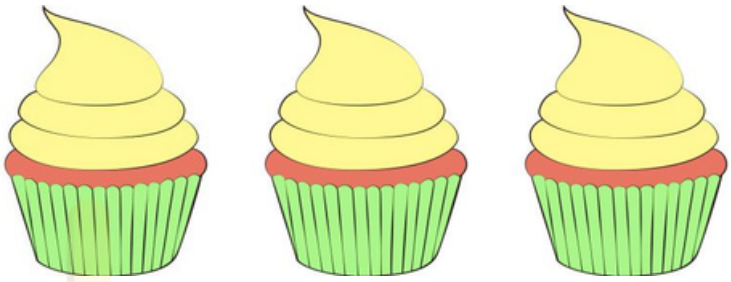

Số ba

Ba cái bánh ngọt

3 3 3 3 3 3 3

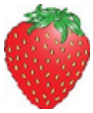

Bé hãy nối 3 với hình có số lượng tương ứng.

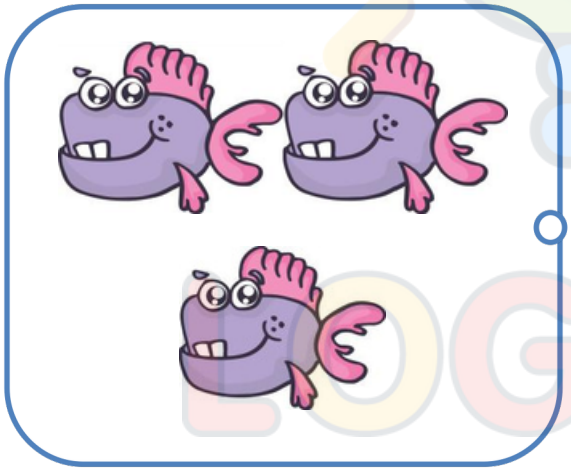

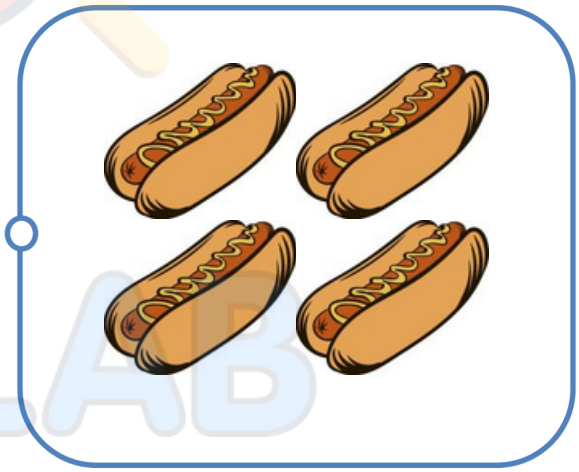

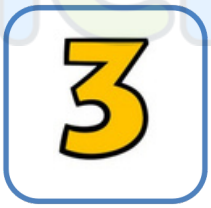

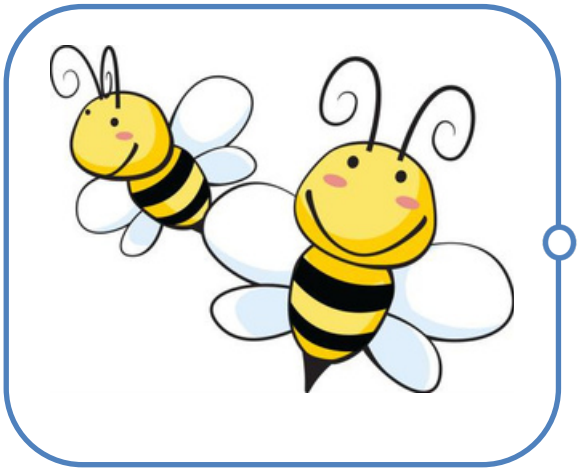

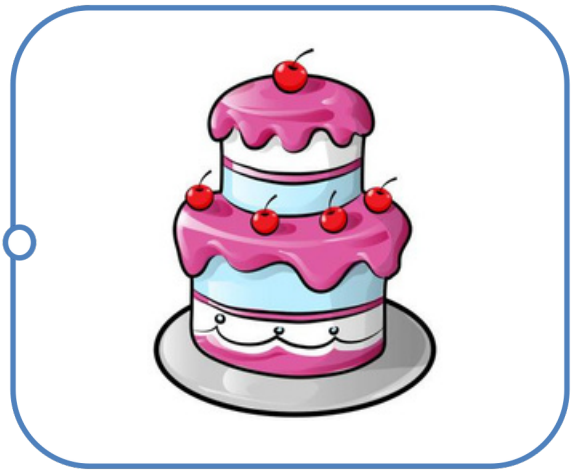

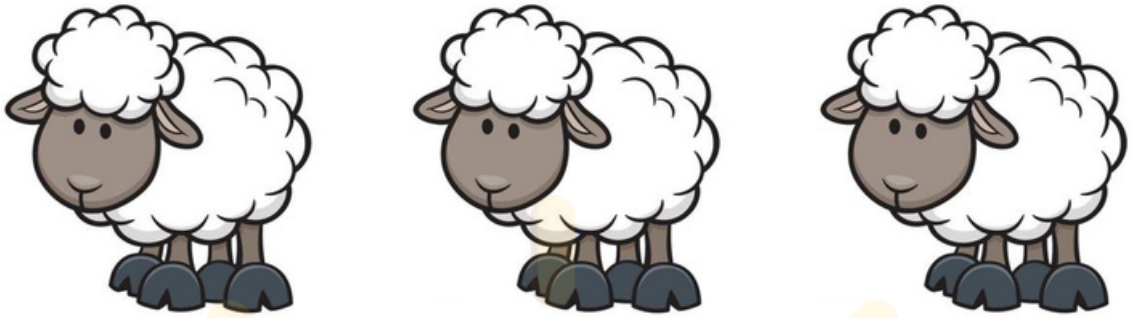

Có …….con cừu?

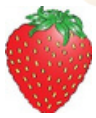

Bé tập tô số 3

3 3 3 3 3 3 3 3

3 3 3 3 3 3 3 3

3 3 3 3 3 3 3 3

3 3 3 3 3 3 3 3

3 3 3 3 3 3 3 3

Bài 4: BÉ LÀM QUEN VỚI SỐ

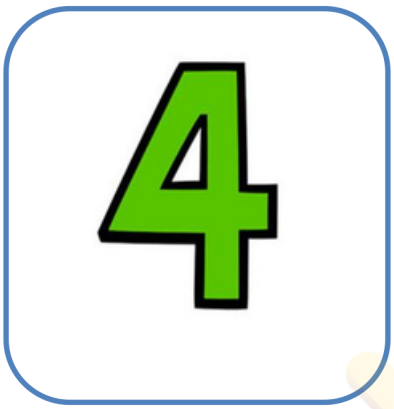

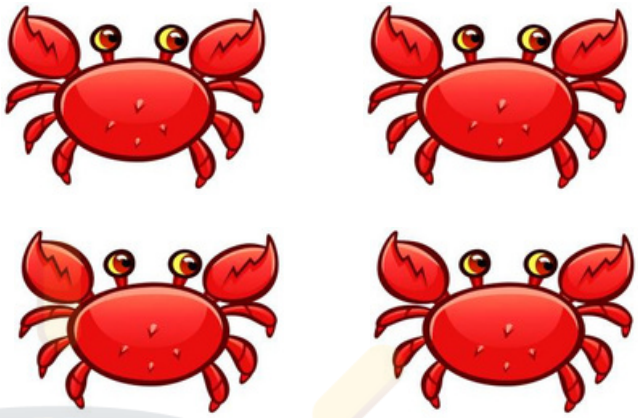

Số bốn

Bốn con cua

4 4 4 4 4 4

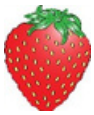

Bé hãy nối 4 với hình có số lượng tương ứng.

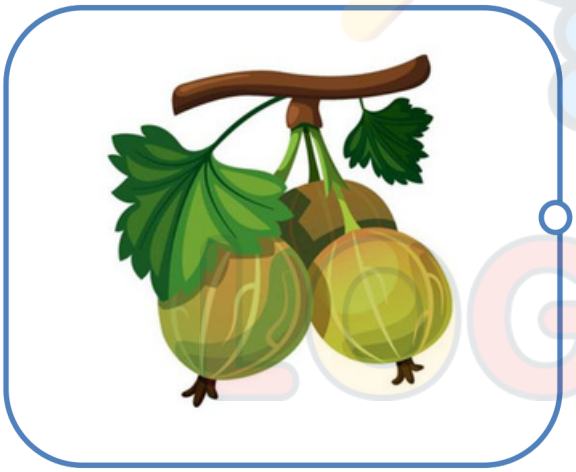

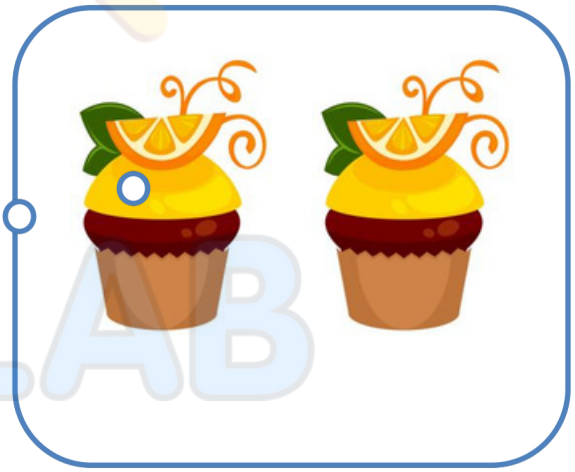

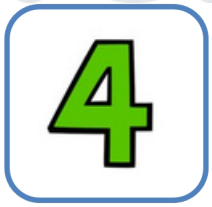

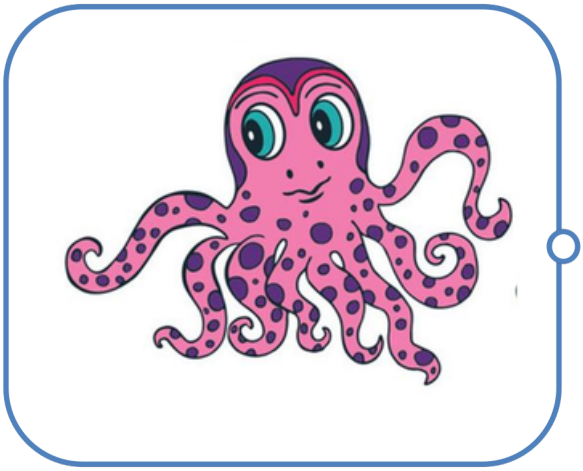

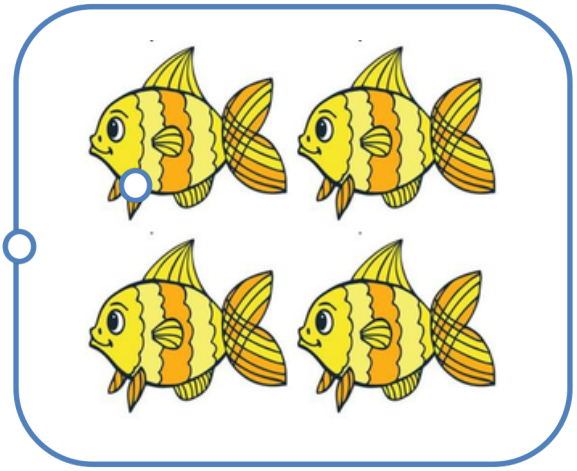

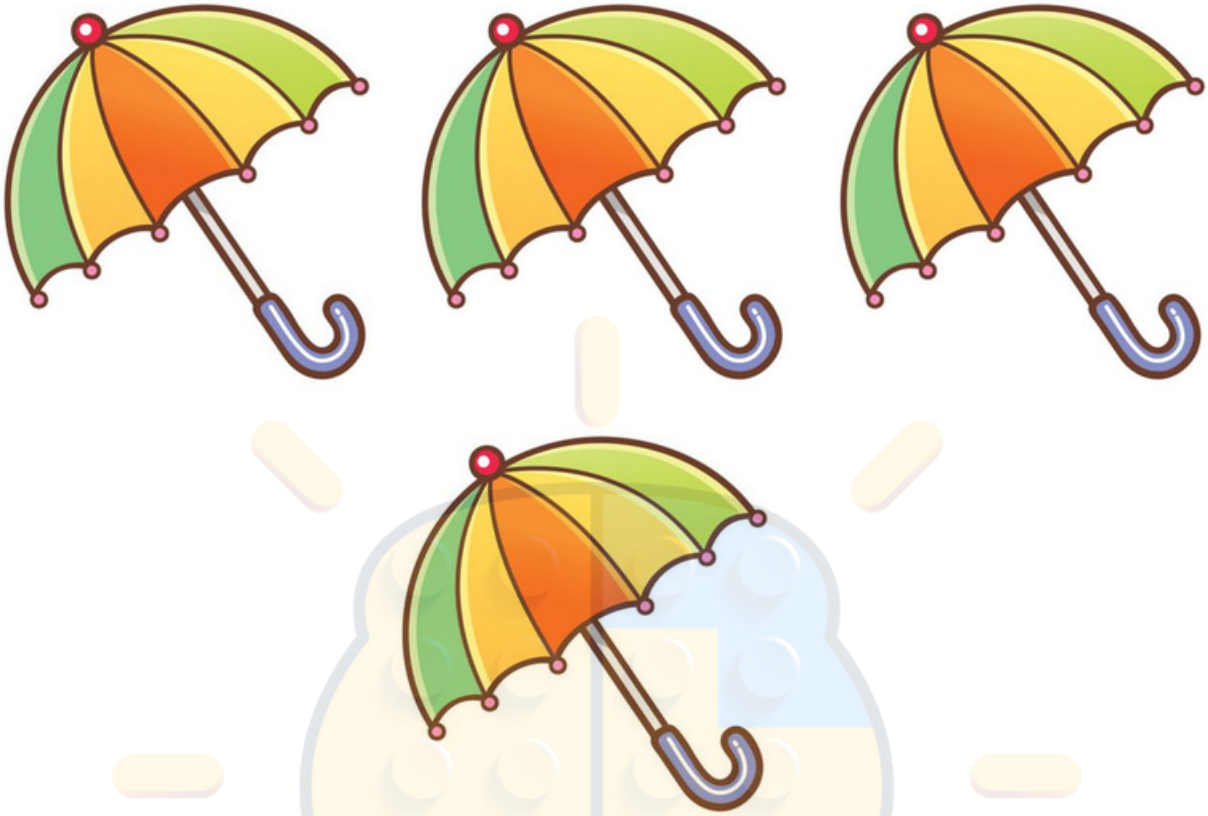

Có …….cái ô?

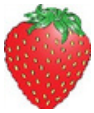

Bé tập tô số 4

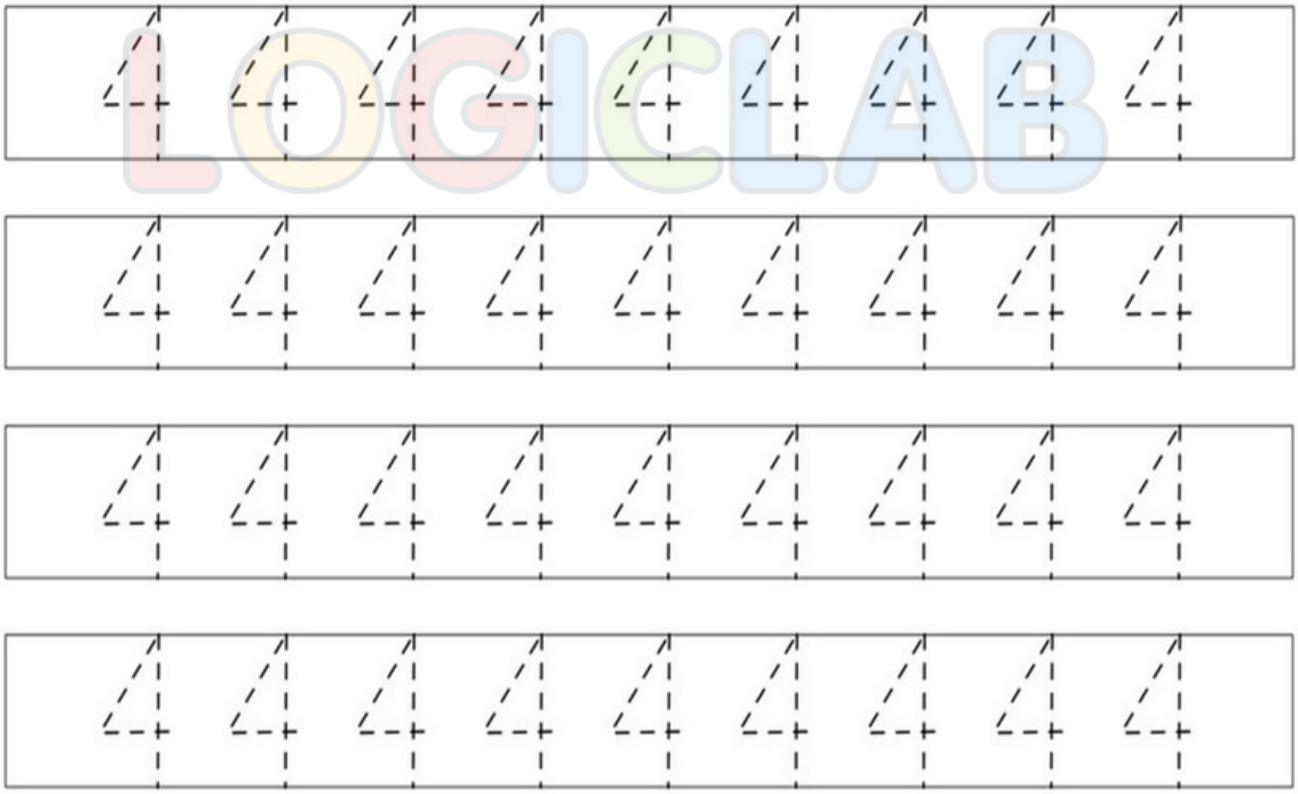

Bài 5: BÉ LÀM QUEN VỚI SỐ 5

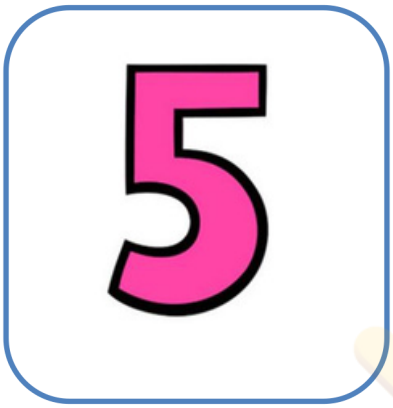

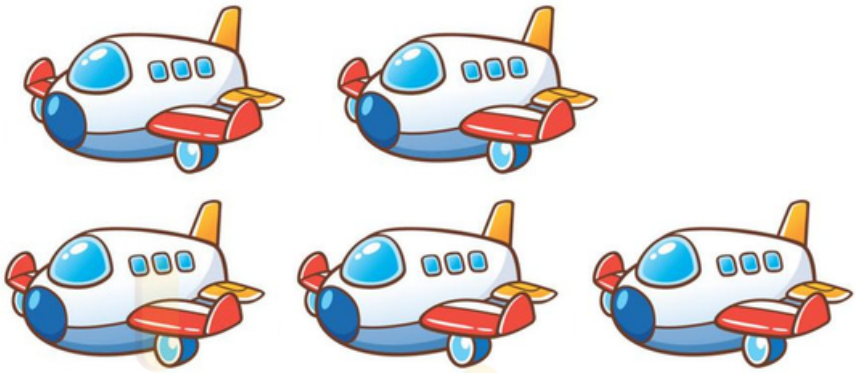

Số năm

Năm cái máy bay

5 5 5 5 5 5

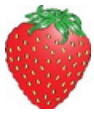

Bé hãy nối 5 với hình có số lượng tương ứng.

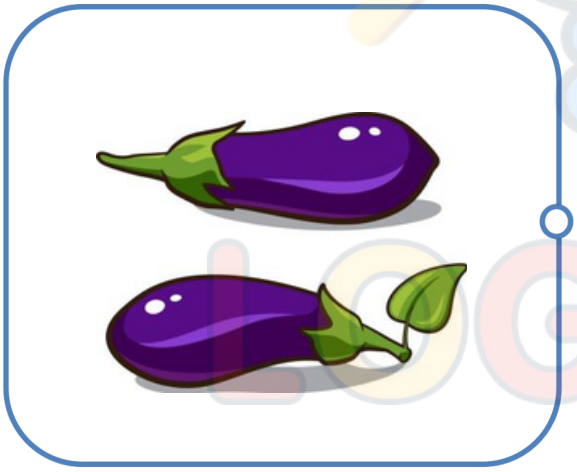

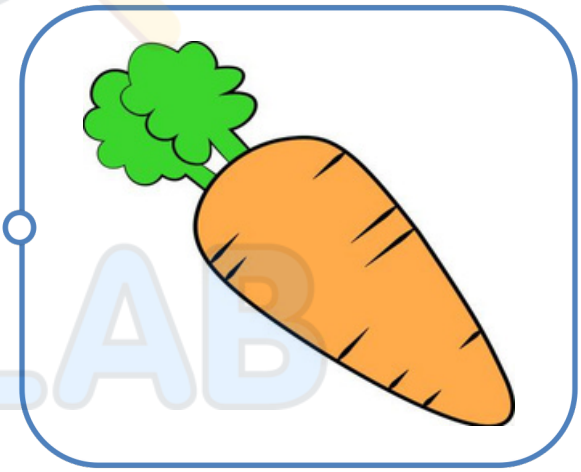

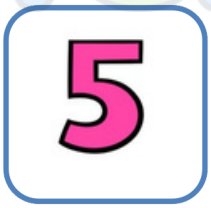

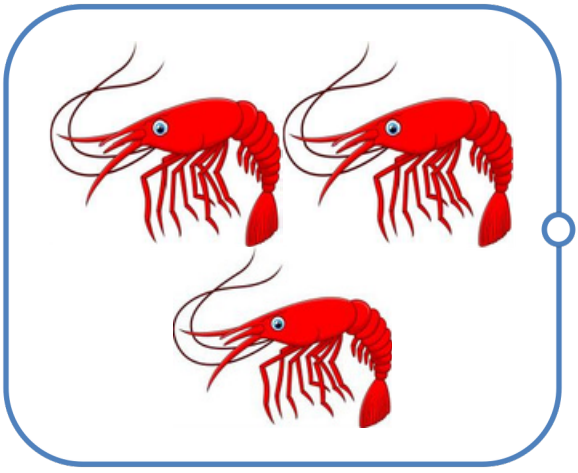

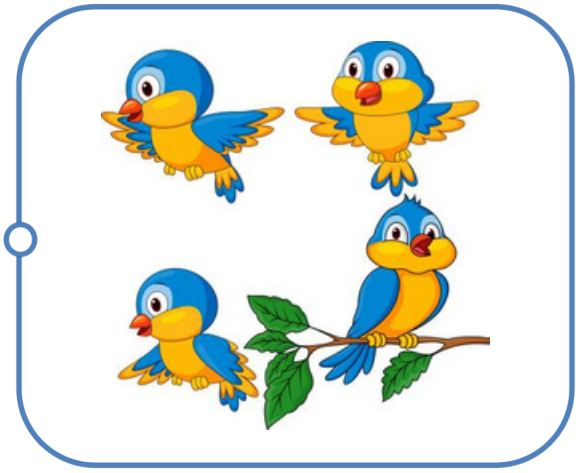

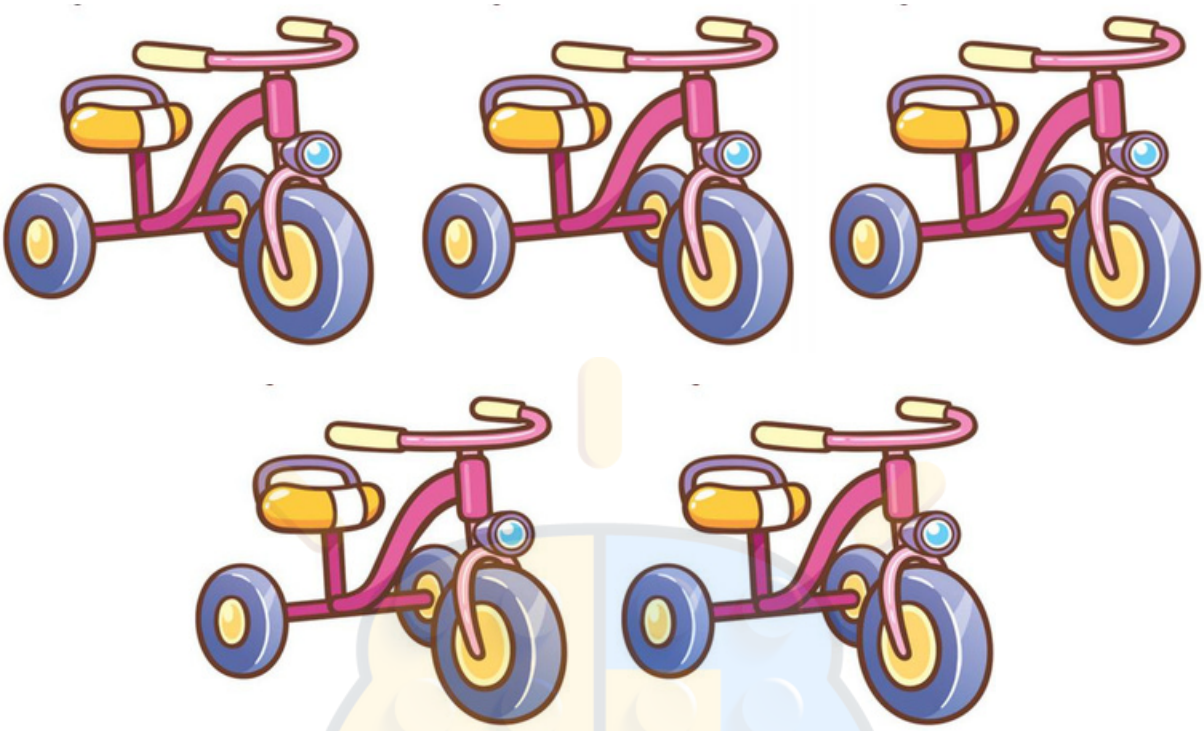

Có ……. cái xe đạp?

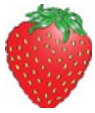

Bétập tô số 5

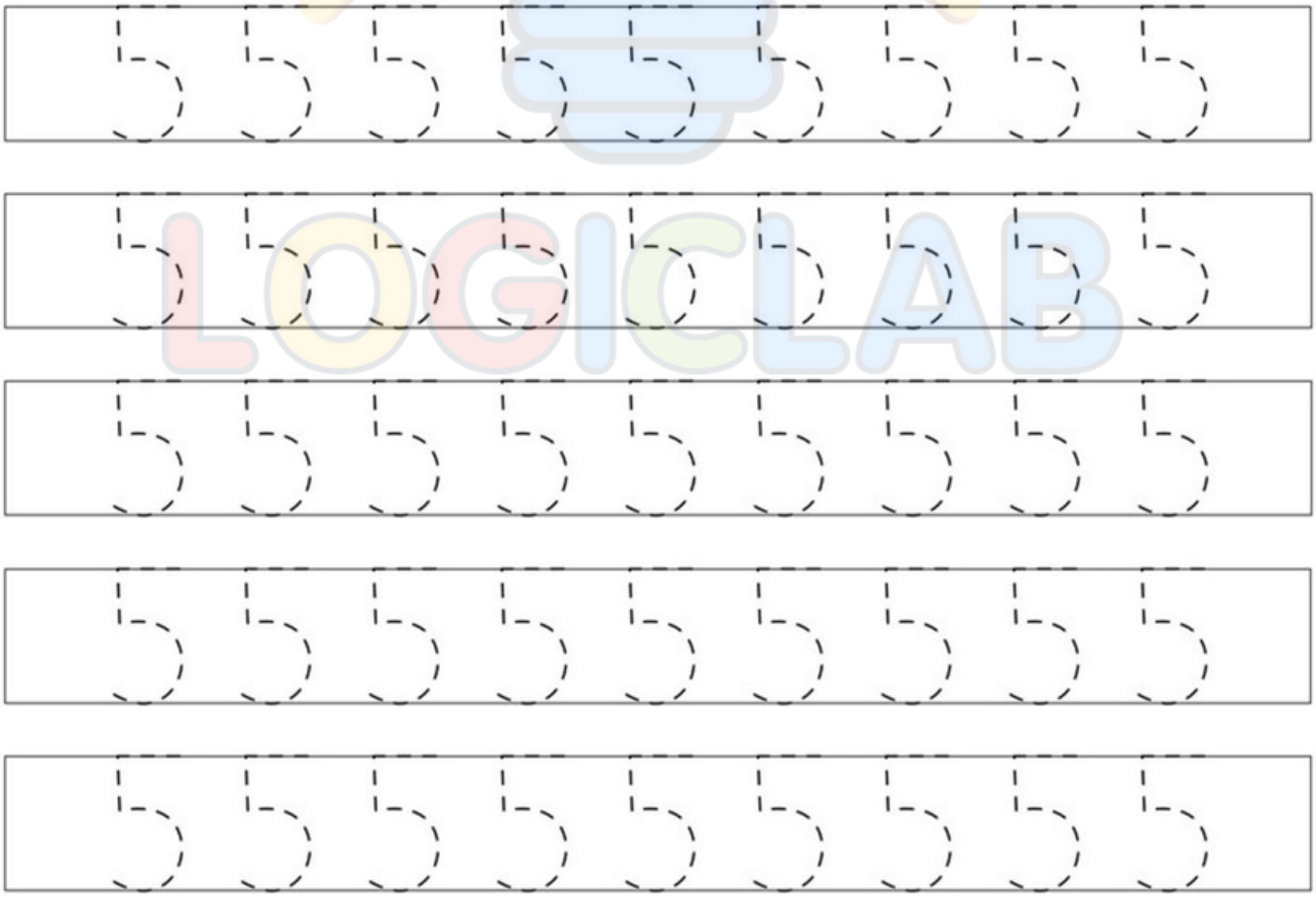

LOGICLAB

Bài 6: BÉ LÀM QUEN VỚI SỐ 6

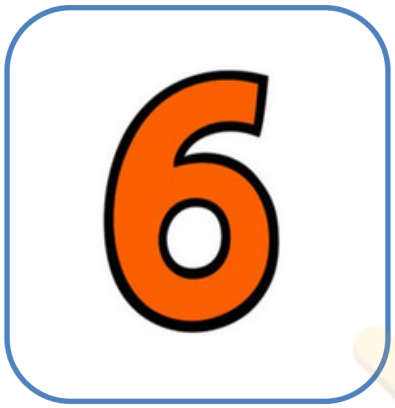

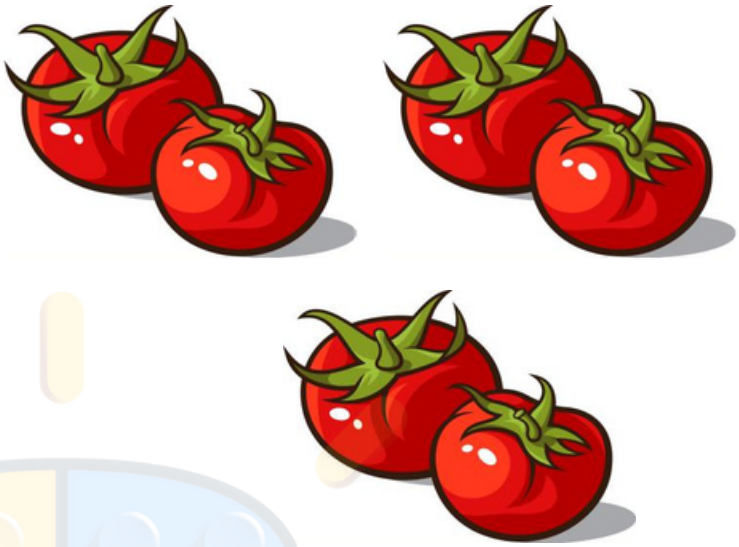

Số sáu

Sáu quả cà chua

6 6 6 6 6 6 6

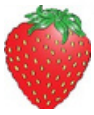

Bé hãy nối 6 với hình có số lượng tương ứng.

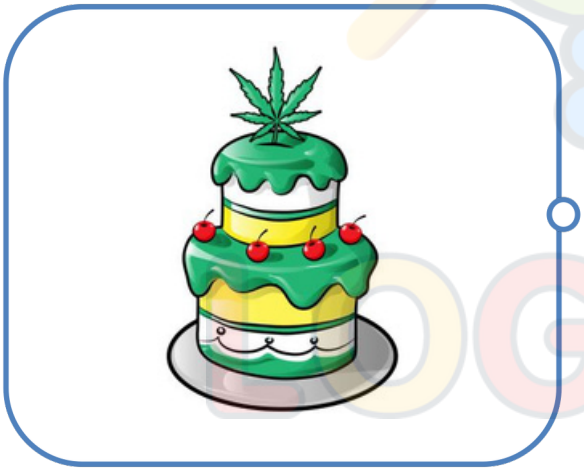

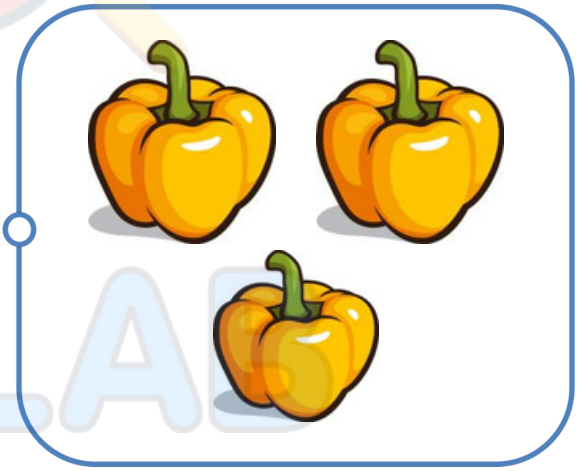

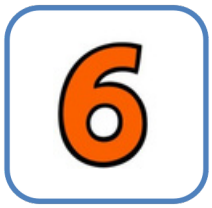

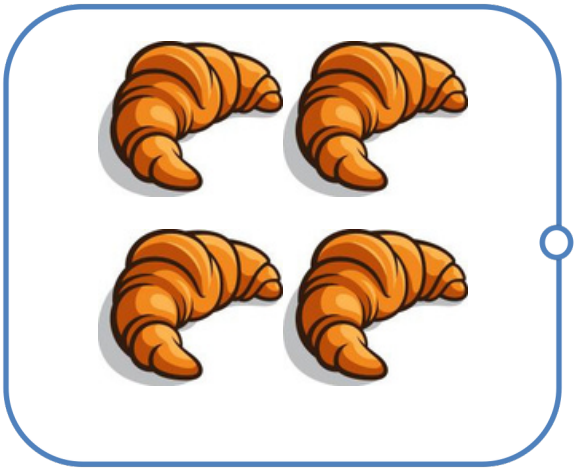

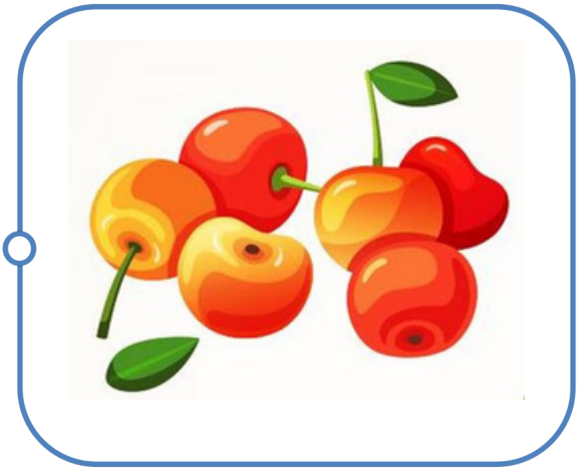

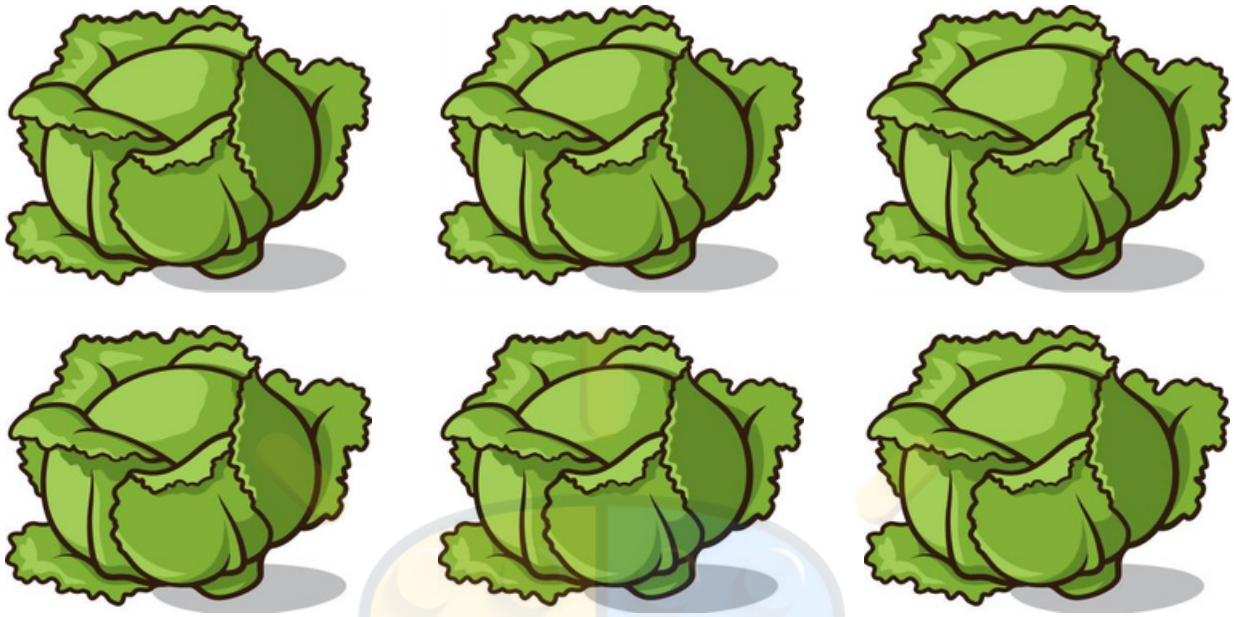

Có ……. cây bắp cải?

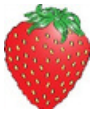

Bé tập tô số 6

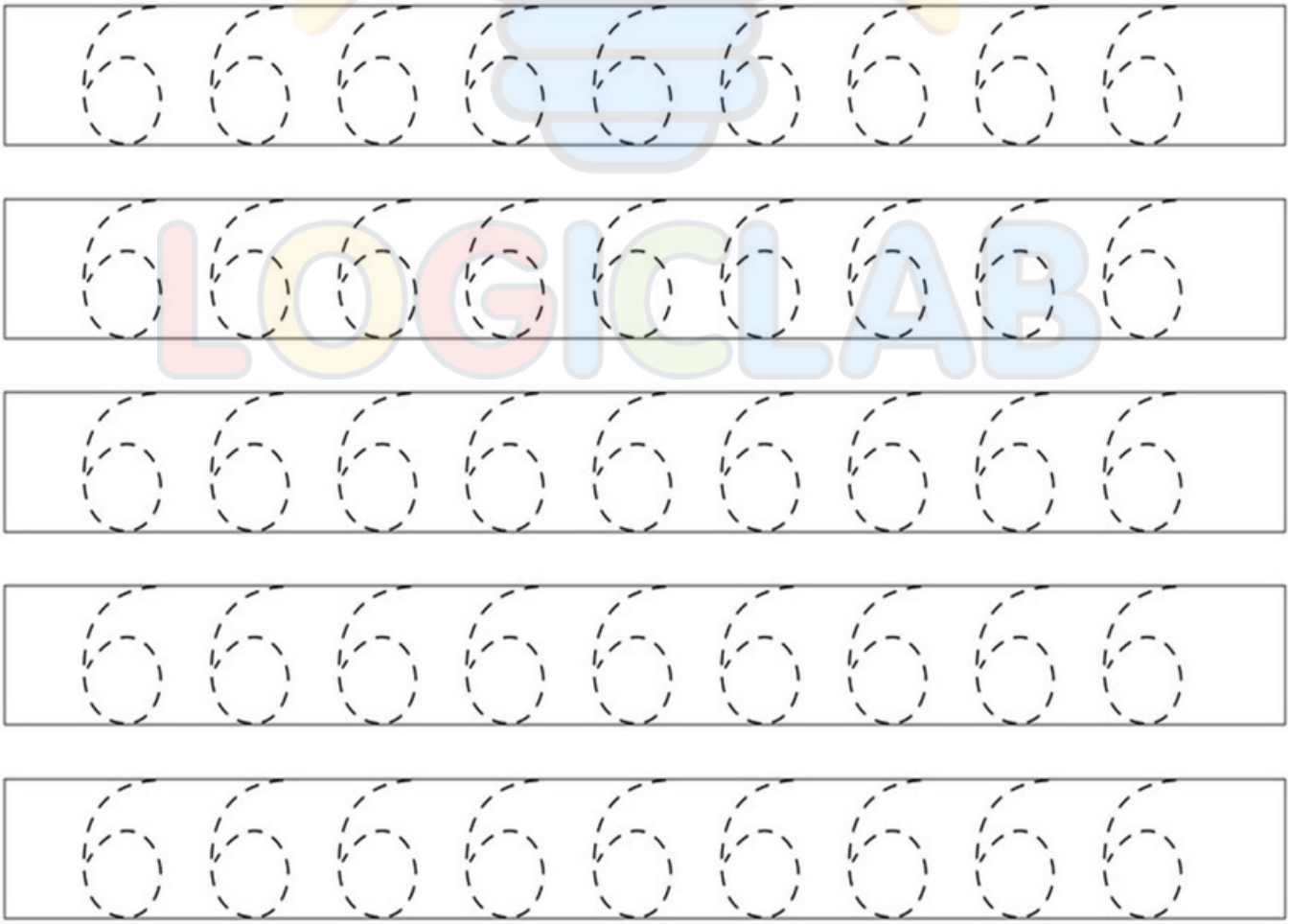

Bài 7: BÉ LÀM QUEN VỚI SỐ 7

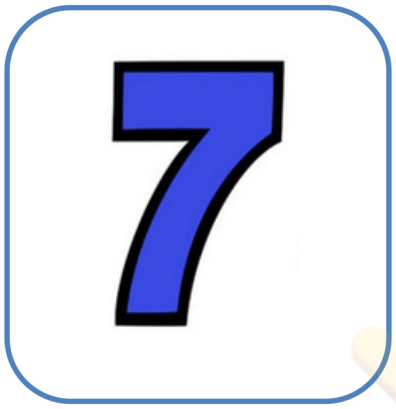

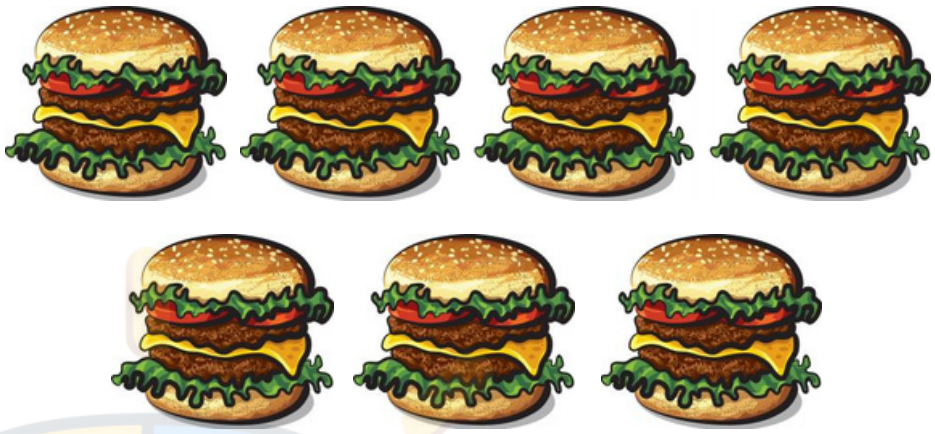

Số bảy

Bảy cái hambuger

7 7 7 7 7 7 7

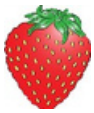

Bé hãy nối 7 với hình có số lượng tương ứng.

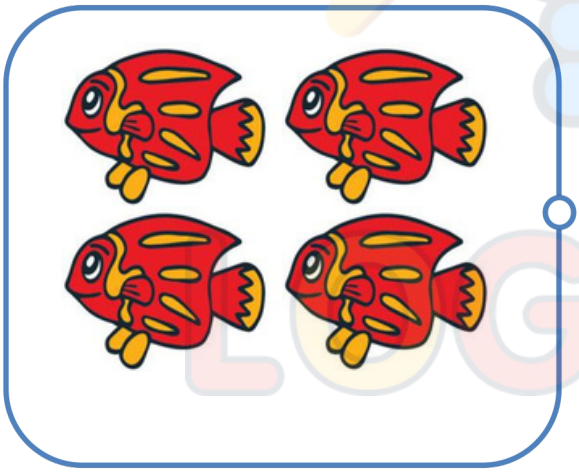

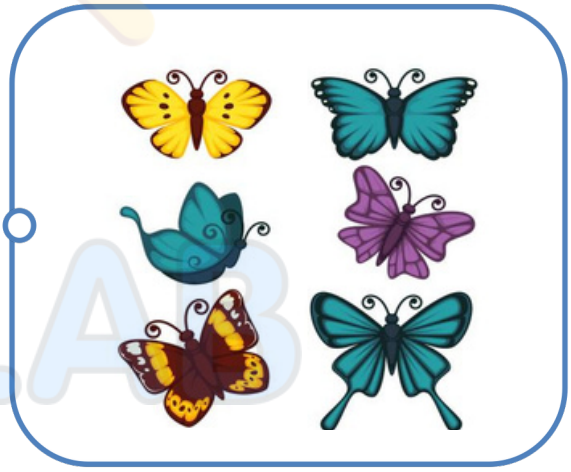

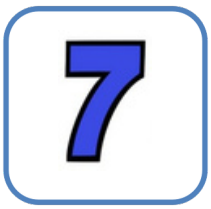

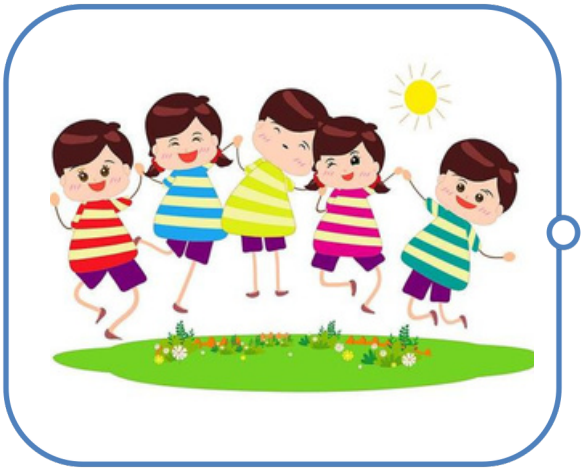

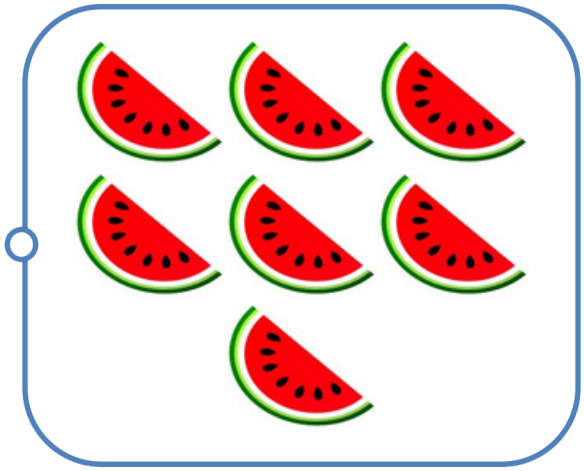

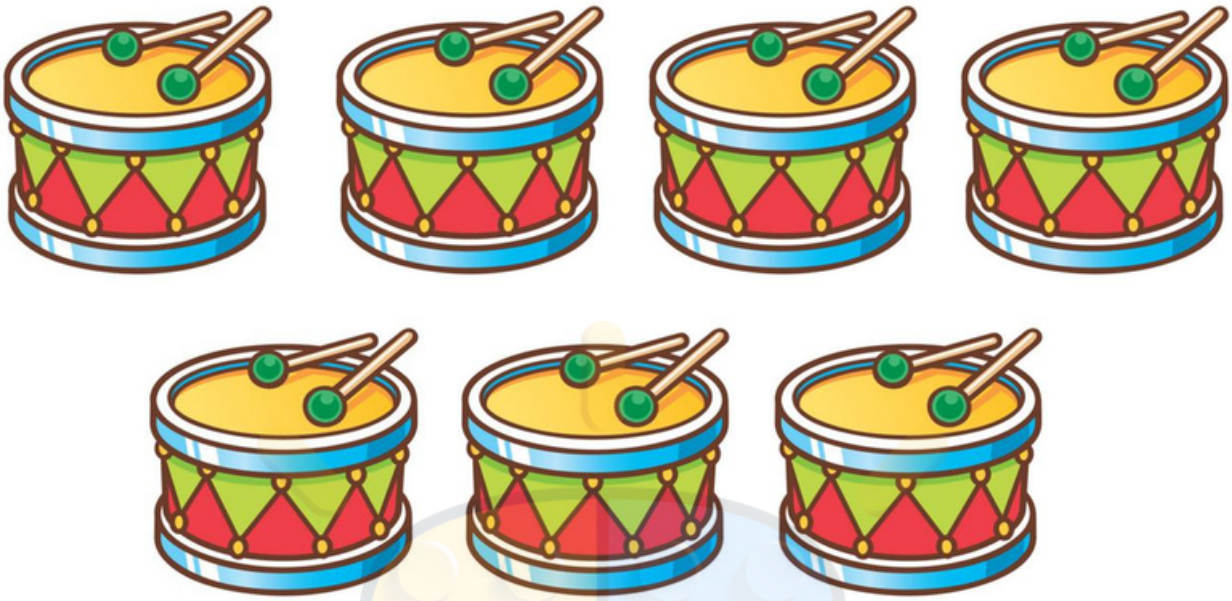

Có ……. cái trống?

Bé tập tô số 7

Bài 8: BÉ LÀM QUEN VỚI SỐ 8

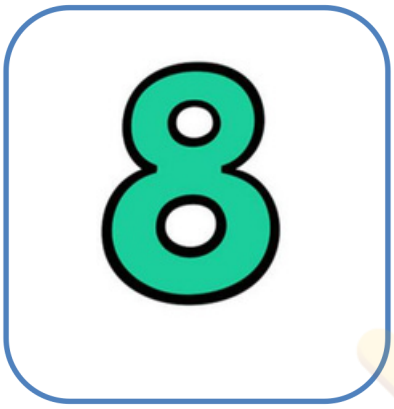

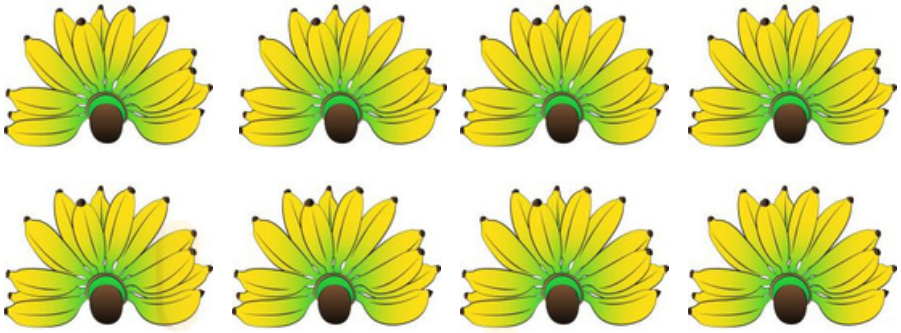

S ố tám

Tám nải chuối

8 8 8 8 8 8 8

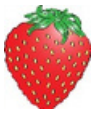

Bé hãy nối 8 với hình có số lượng tương ứng.

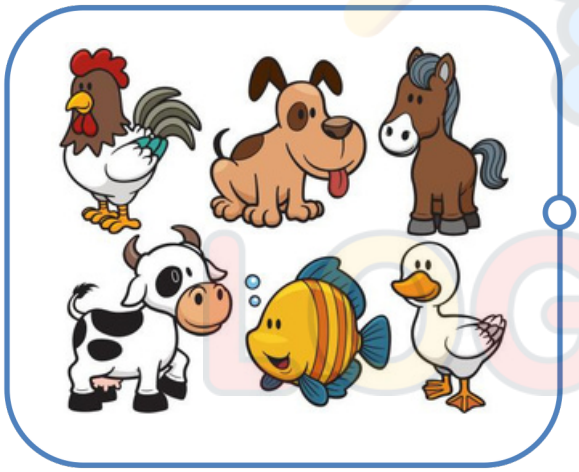

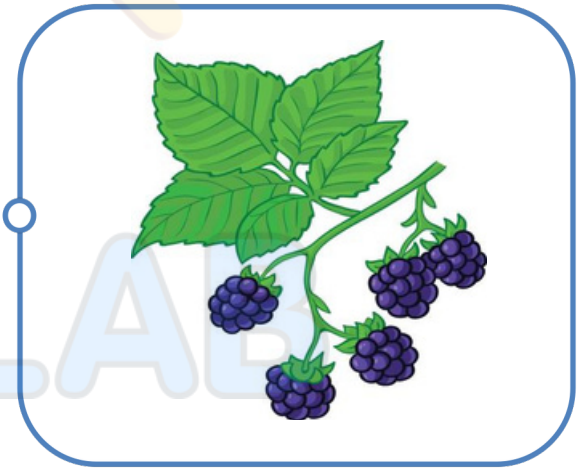

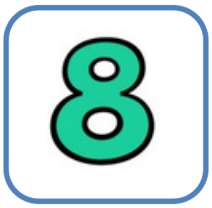

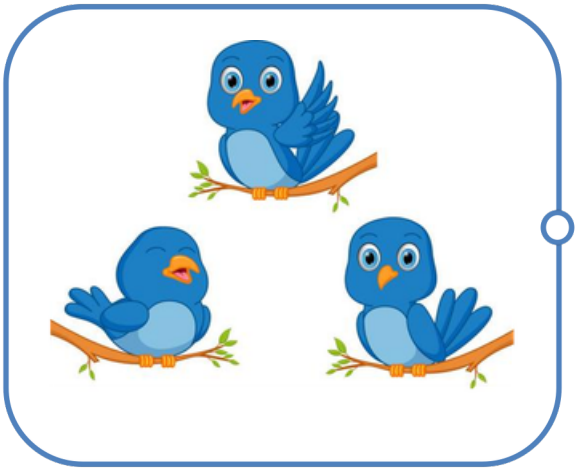

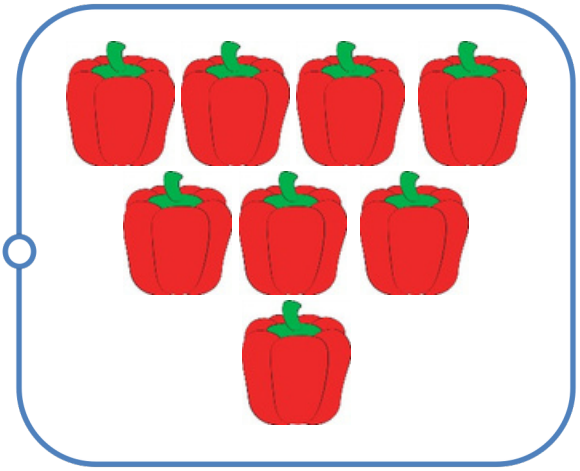

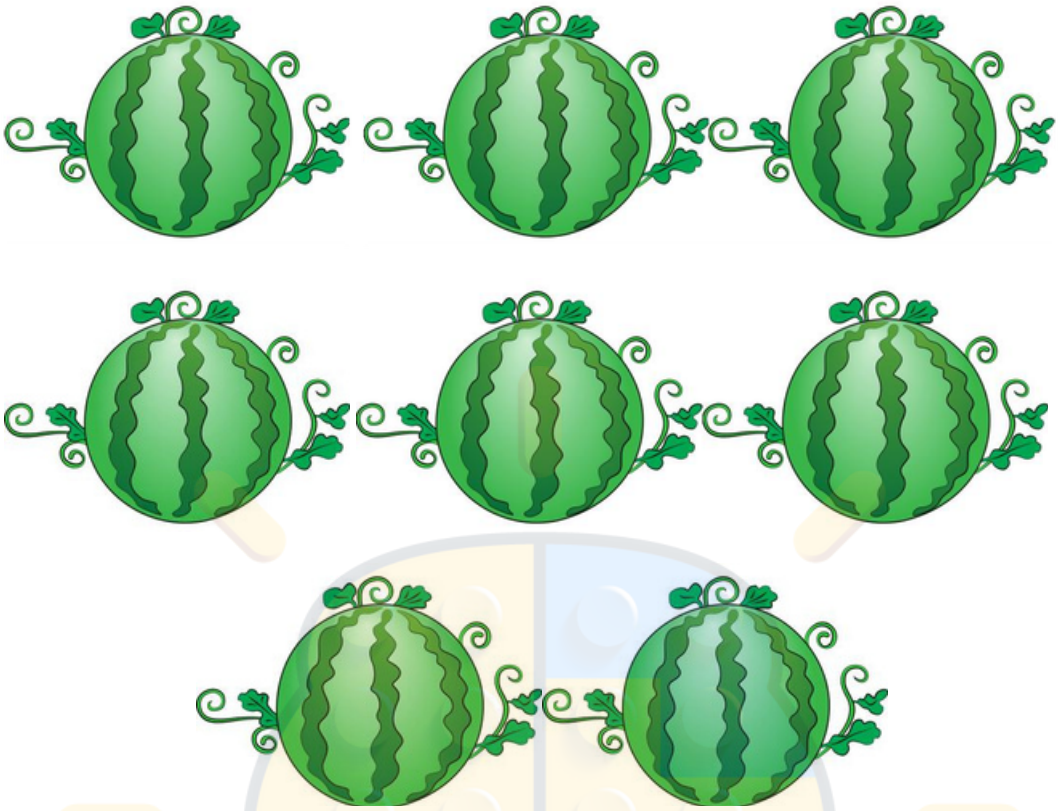

Có ……. quả dưa hấu?

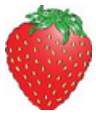

Bé tập tô số 8

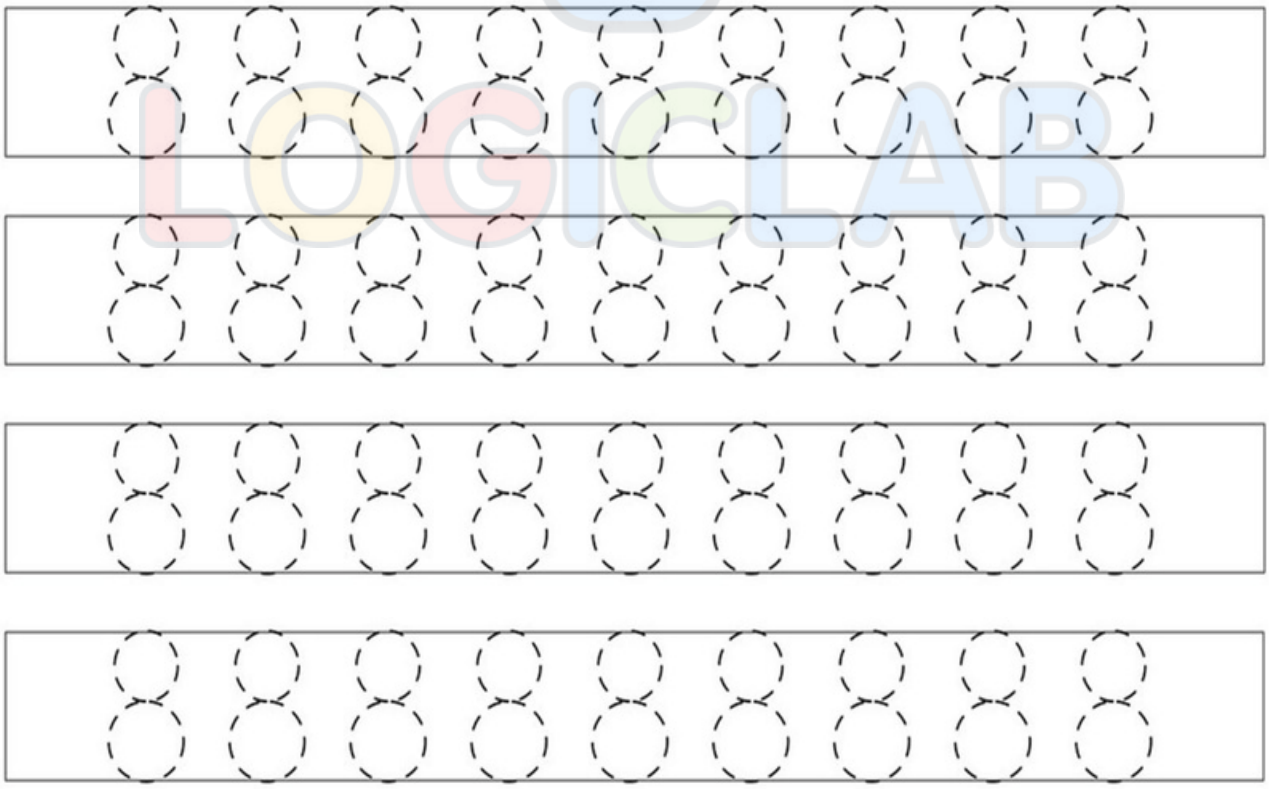

Bài 9: BÉ LÀM QUEN VỚI SỐ 9

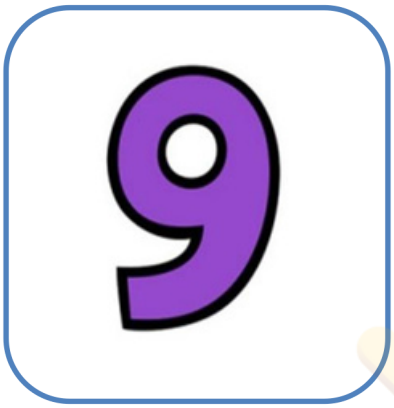

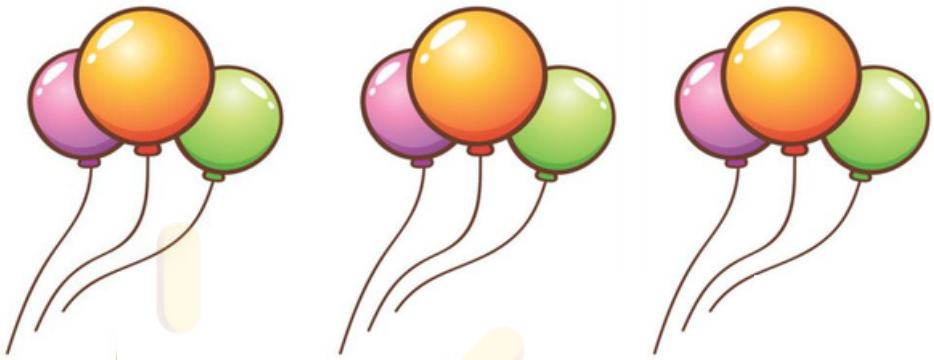

Số chín

Chín quả bóng

9 9 9 9 9 9 9 9 9

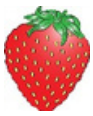

Bé hãy nối 9 với hình có số lượng tương ứng.

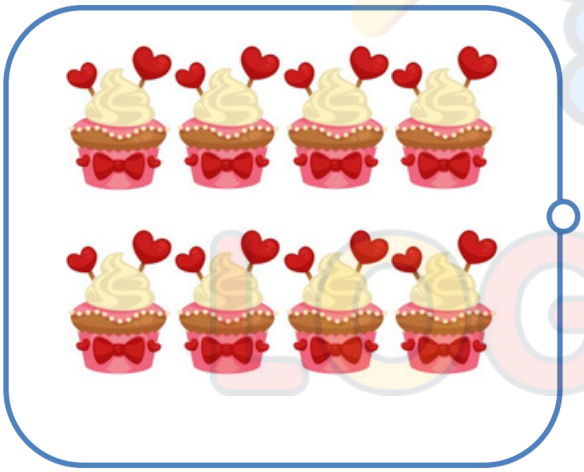

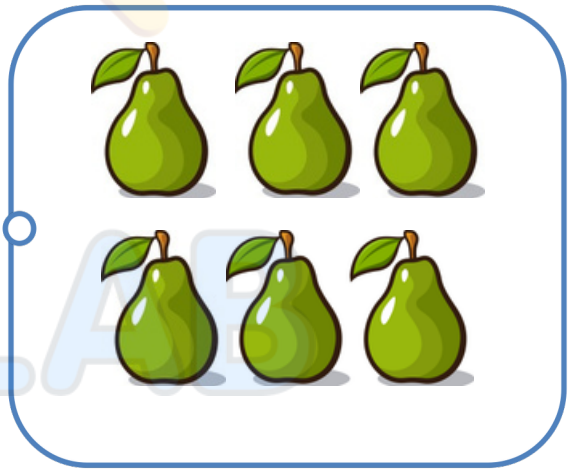

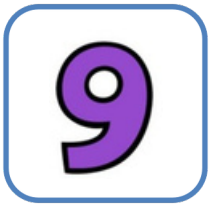

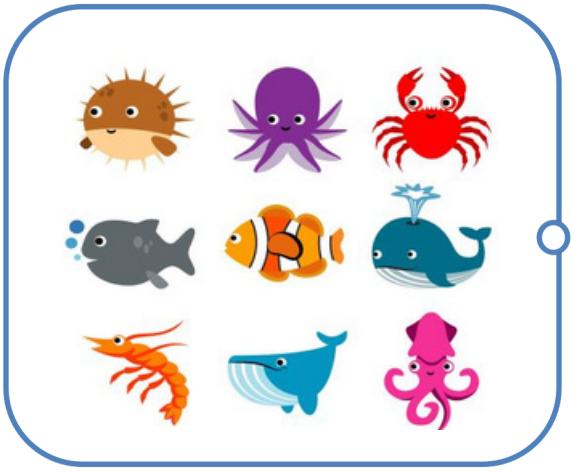

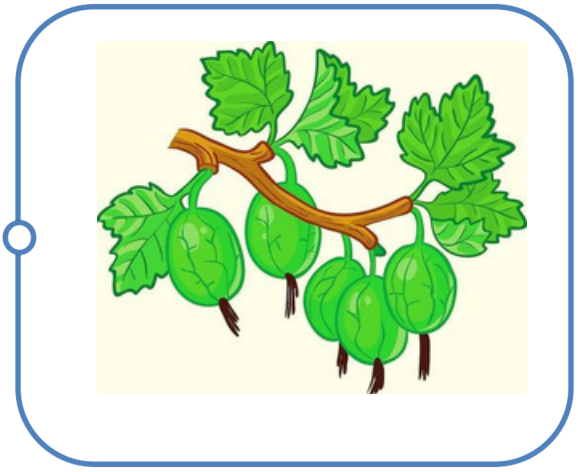

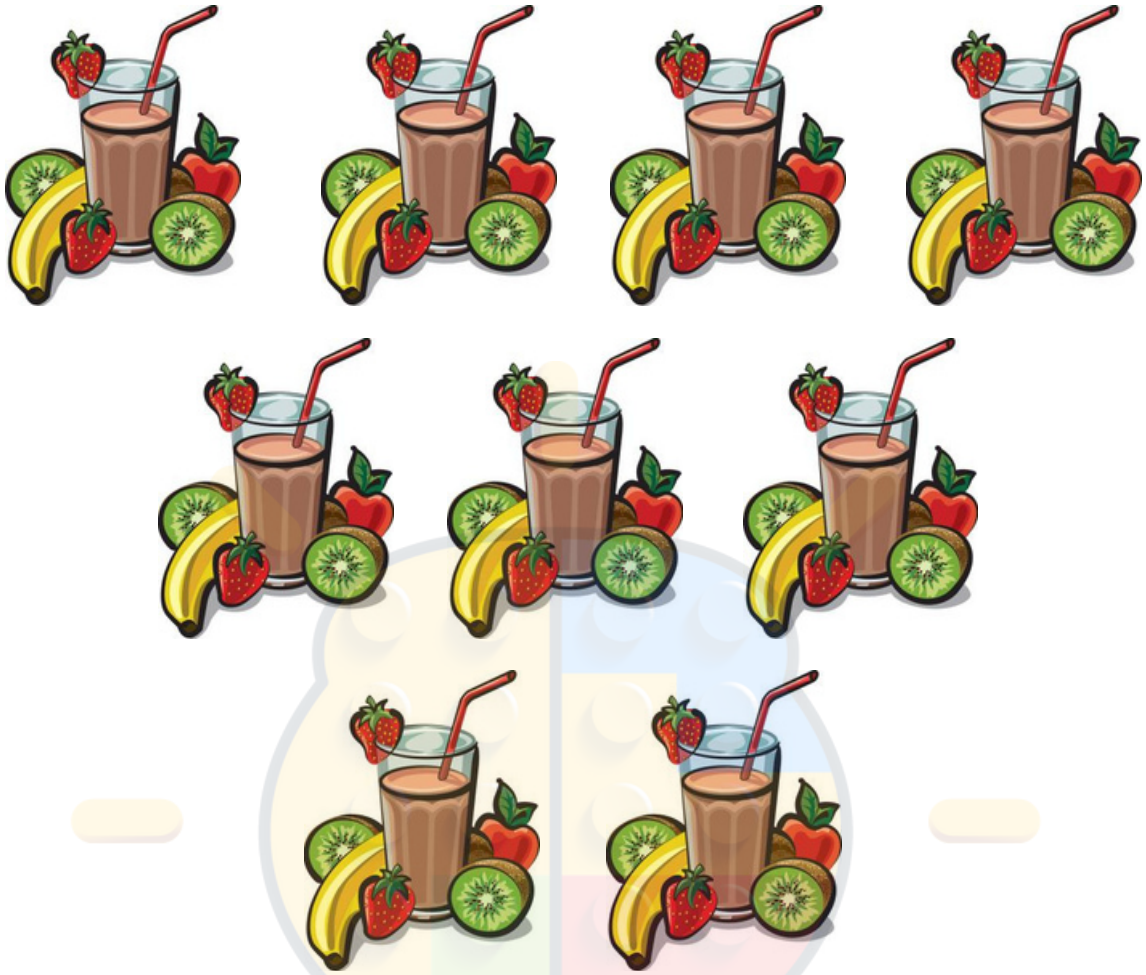

Có ……. cốc nước trái cây?

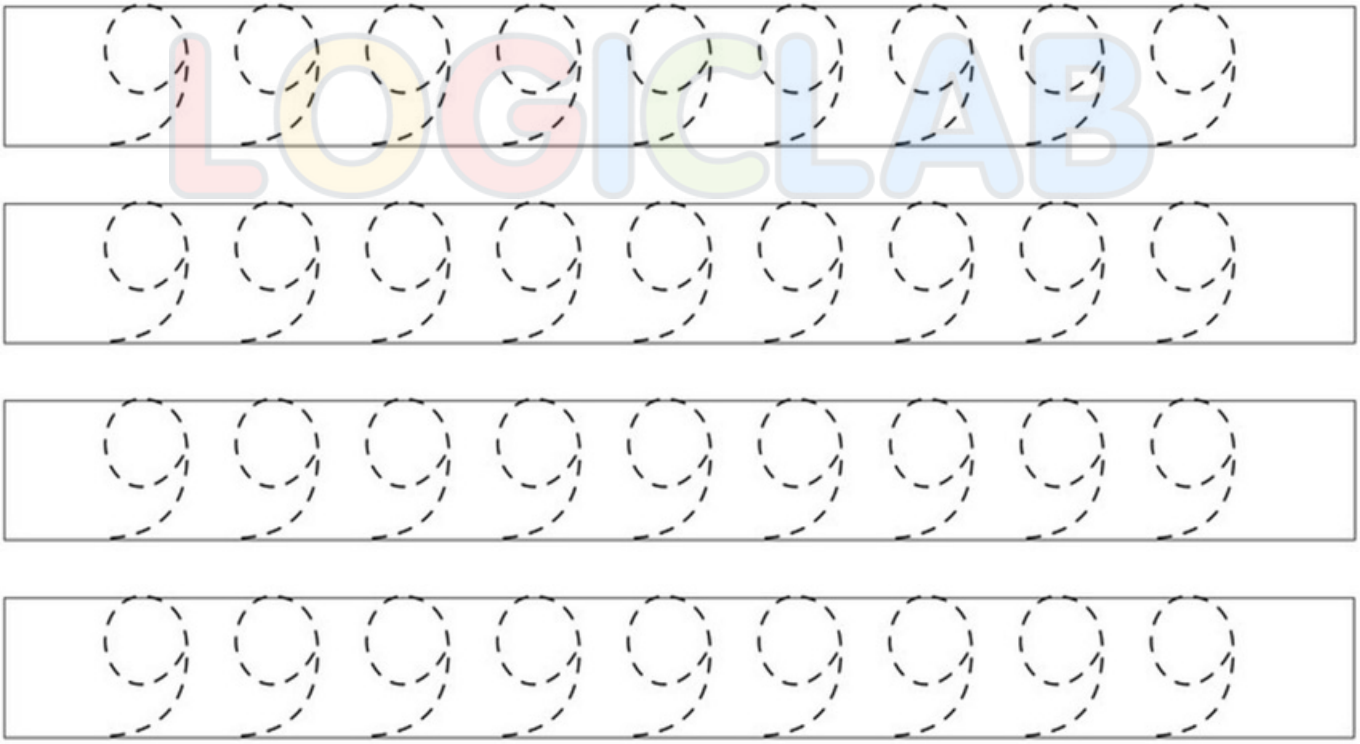

Bé tập tô số 9

Bài 10: BÉ LÀM QUEN VỚI SỐ 10

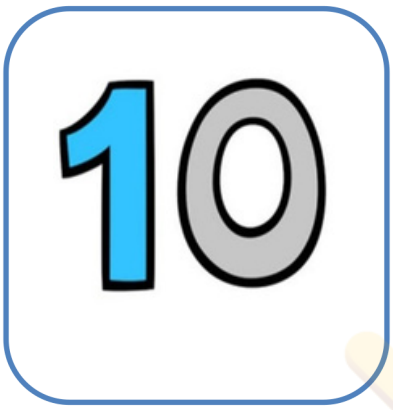

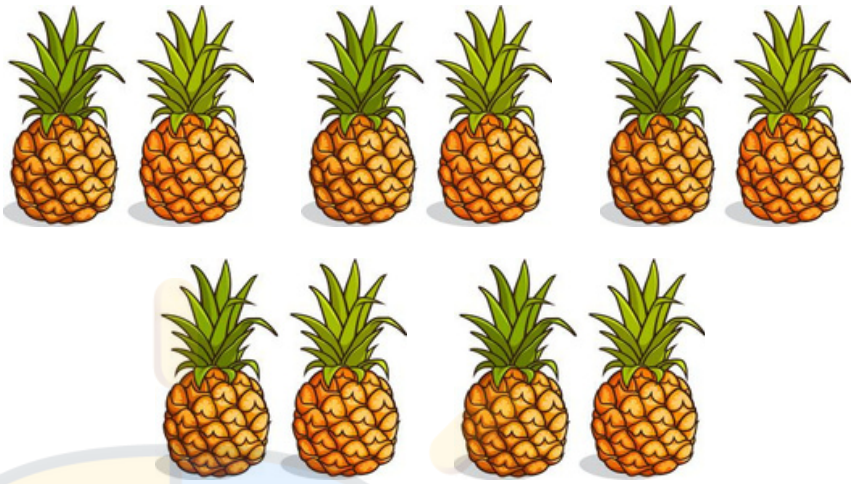

Sốmười

Mười quả dứa

10 10 10 10 10

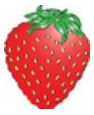

Bé hãy nối 10 với hình có số lượng tương ứng.

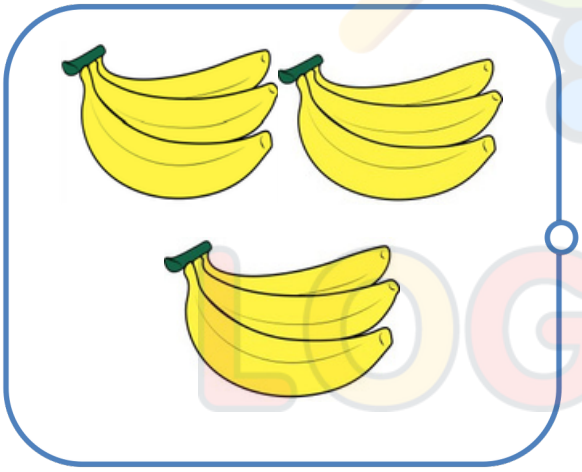

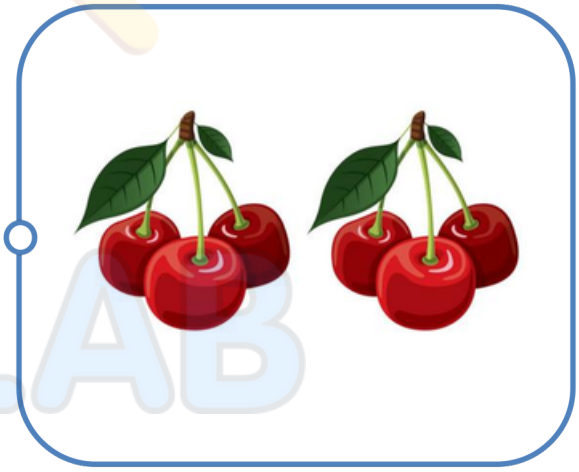

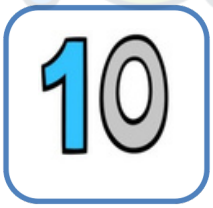

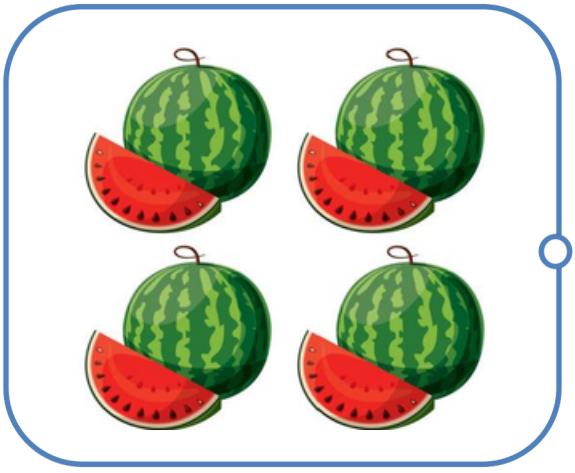

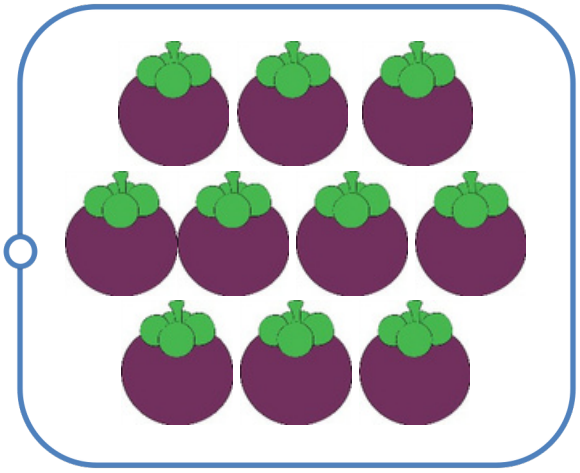

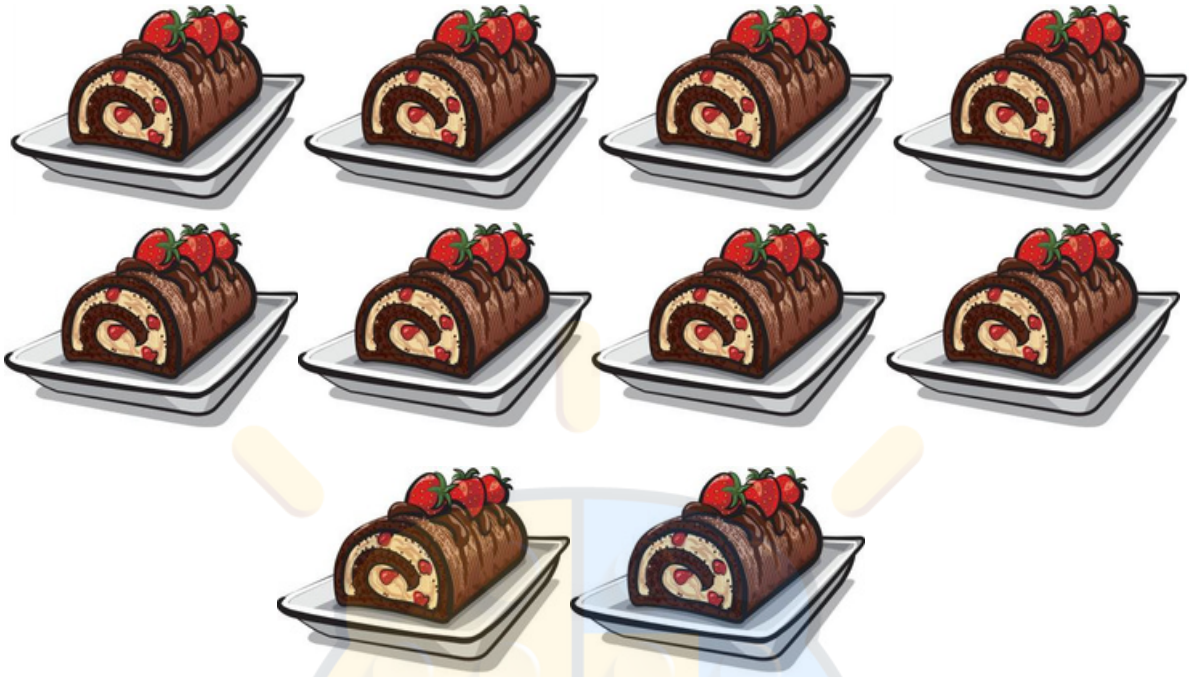

Có ……. đĩa bánh?

Bétậptôsố10

10 10 10 10 10 10 10

10 10 10 10 10 10 10

10 10 10 10 10 10 10

10 10 10 10 10 10 10

10 10 10 10 10 10 10

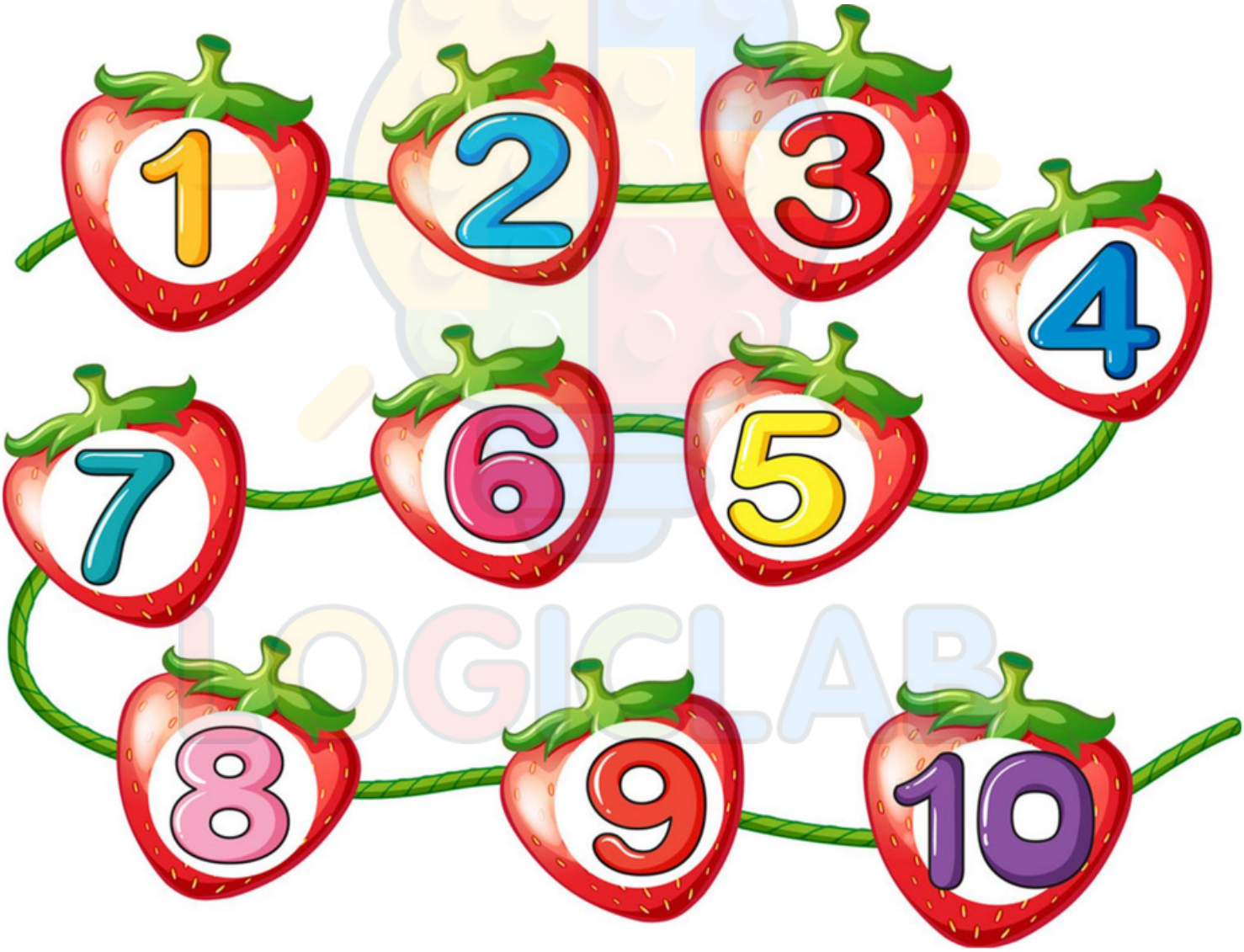

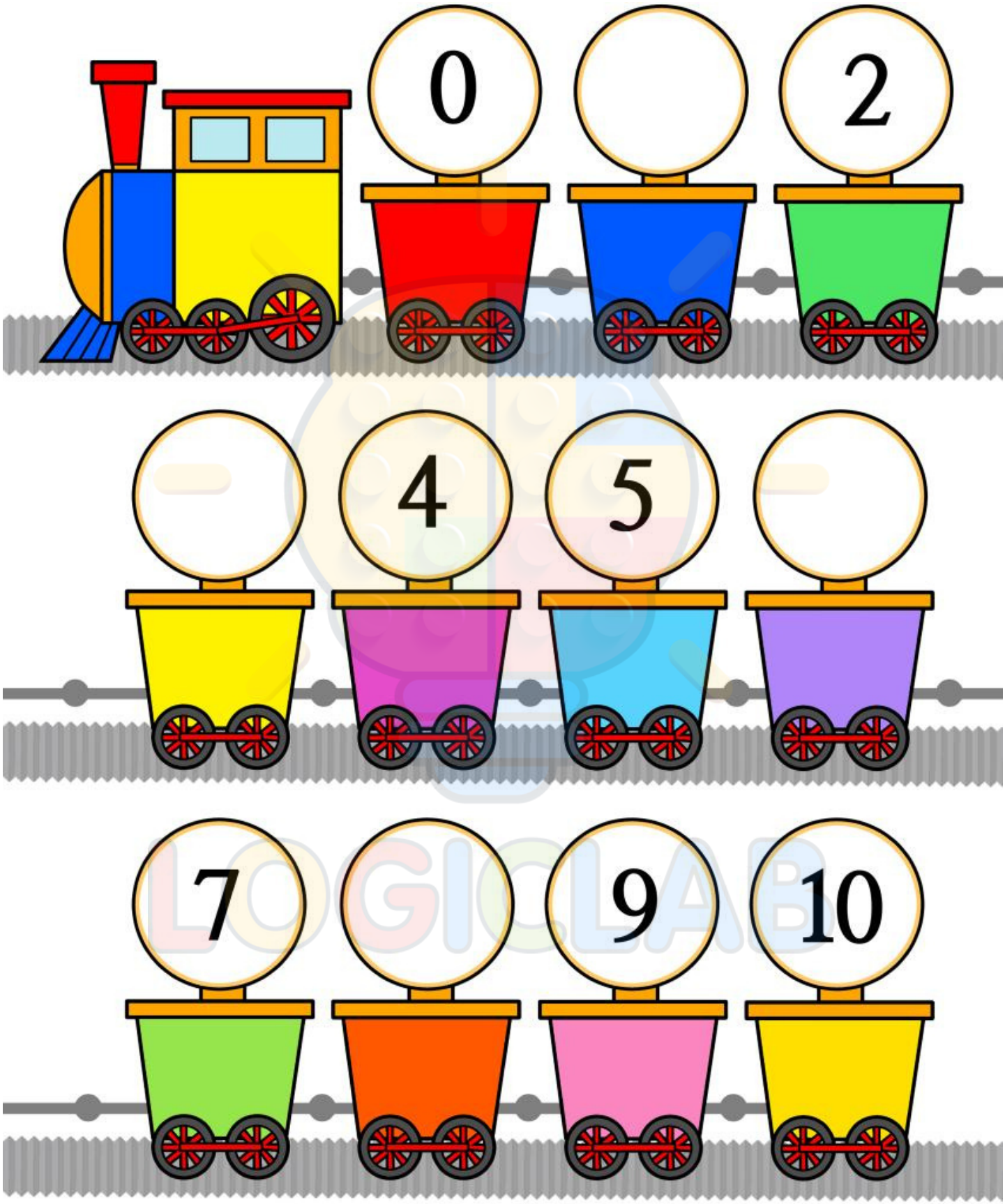

Bé hãy viết tiếp các con số vào các ô trống dưới đây theo thứ tự từ 1 đến 10.

0
2
4
5
7
9
10

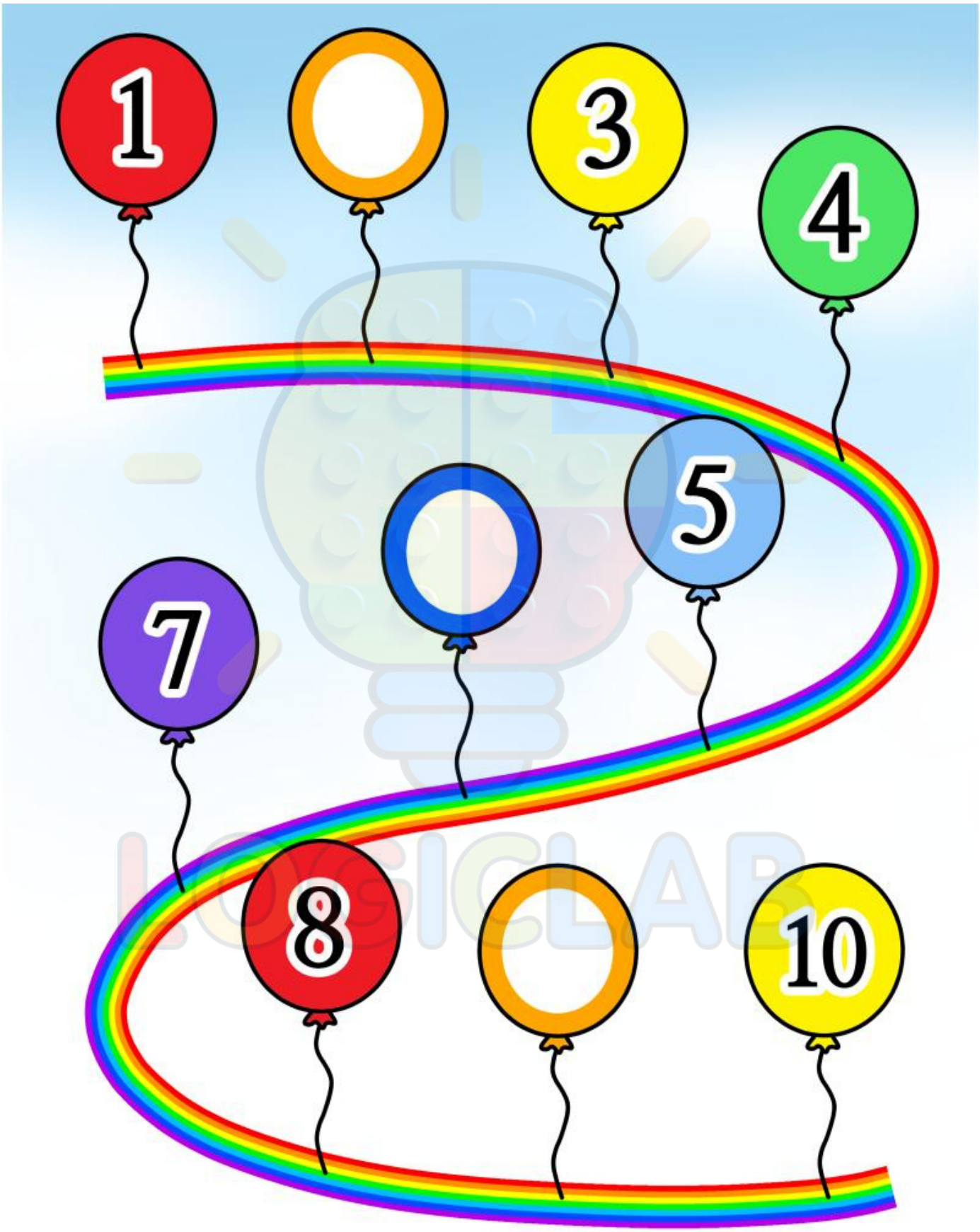
1
3
4
5
7
8
10

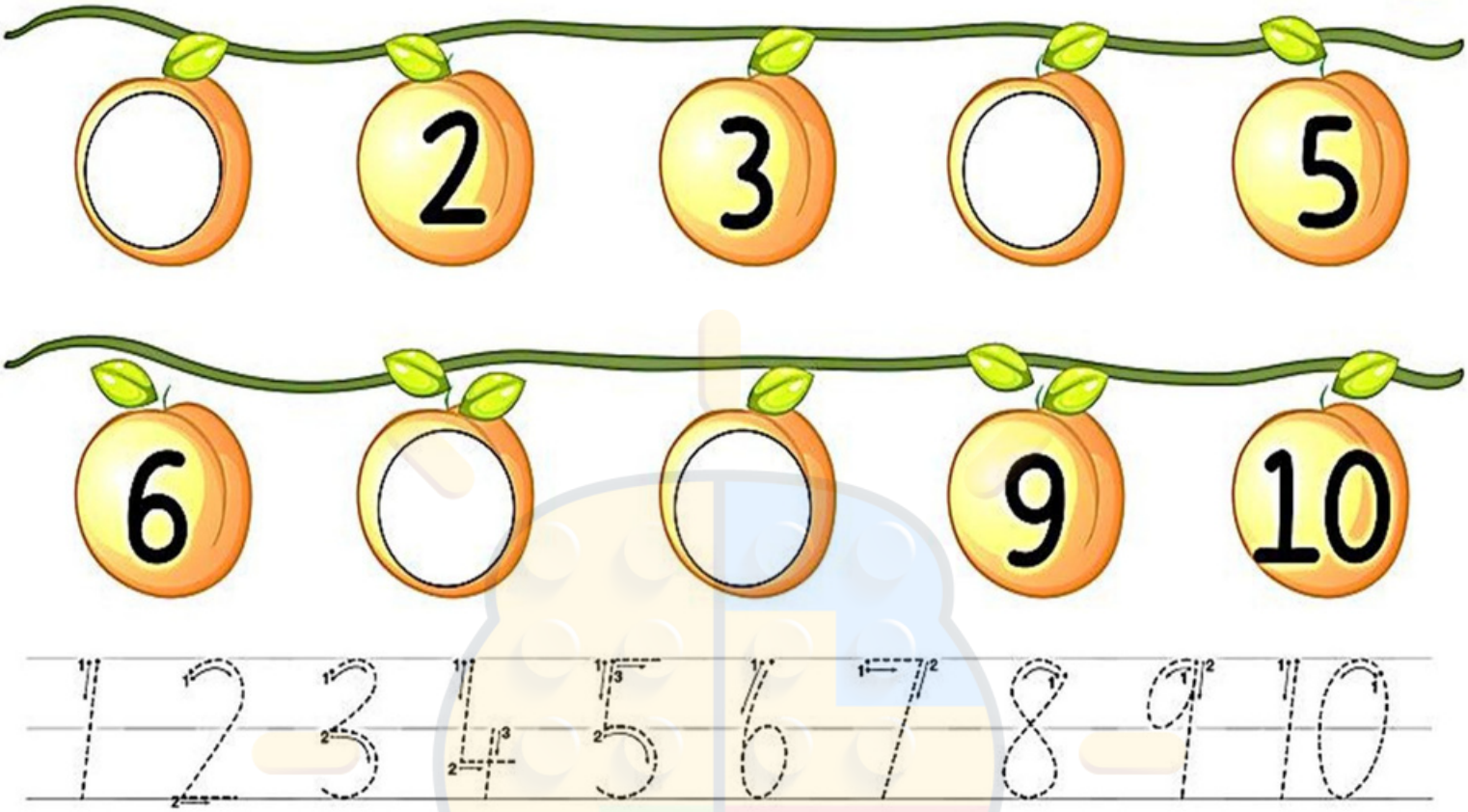
2
3
5
6
9
10
1 2 3 4 5 6 7 8 9 10

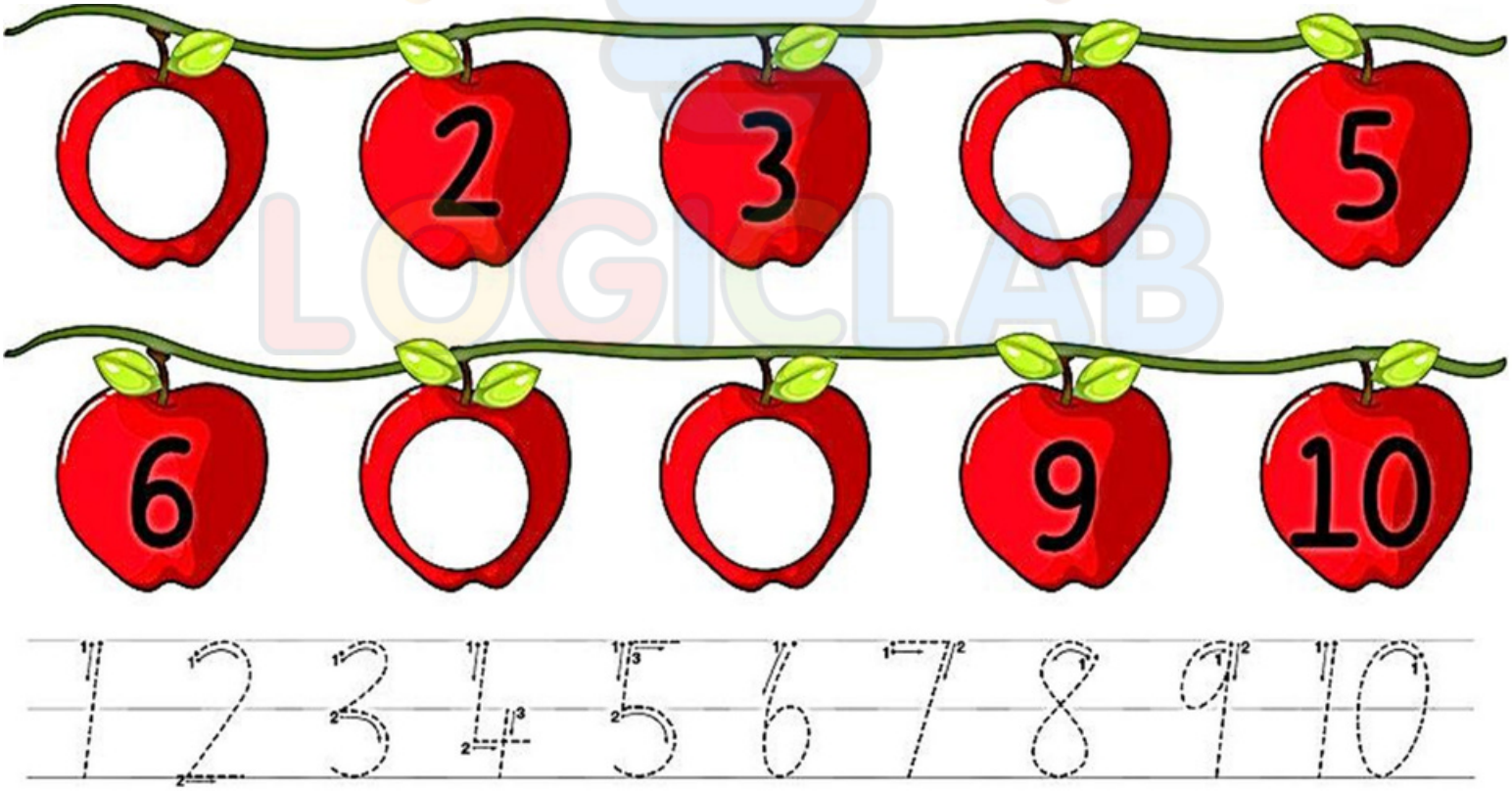
2
3
5
6
9
10
1 2 3 4 5 6 7 8 9 10

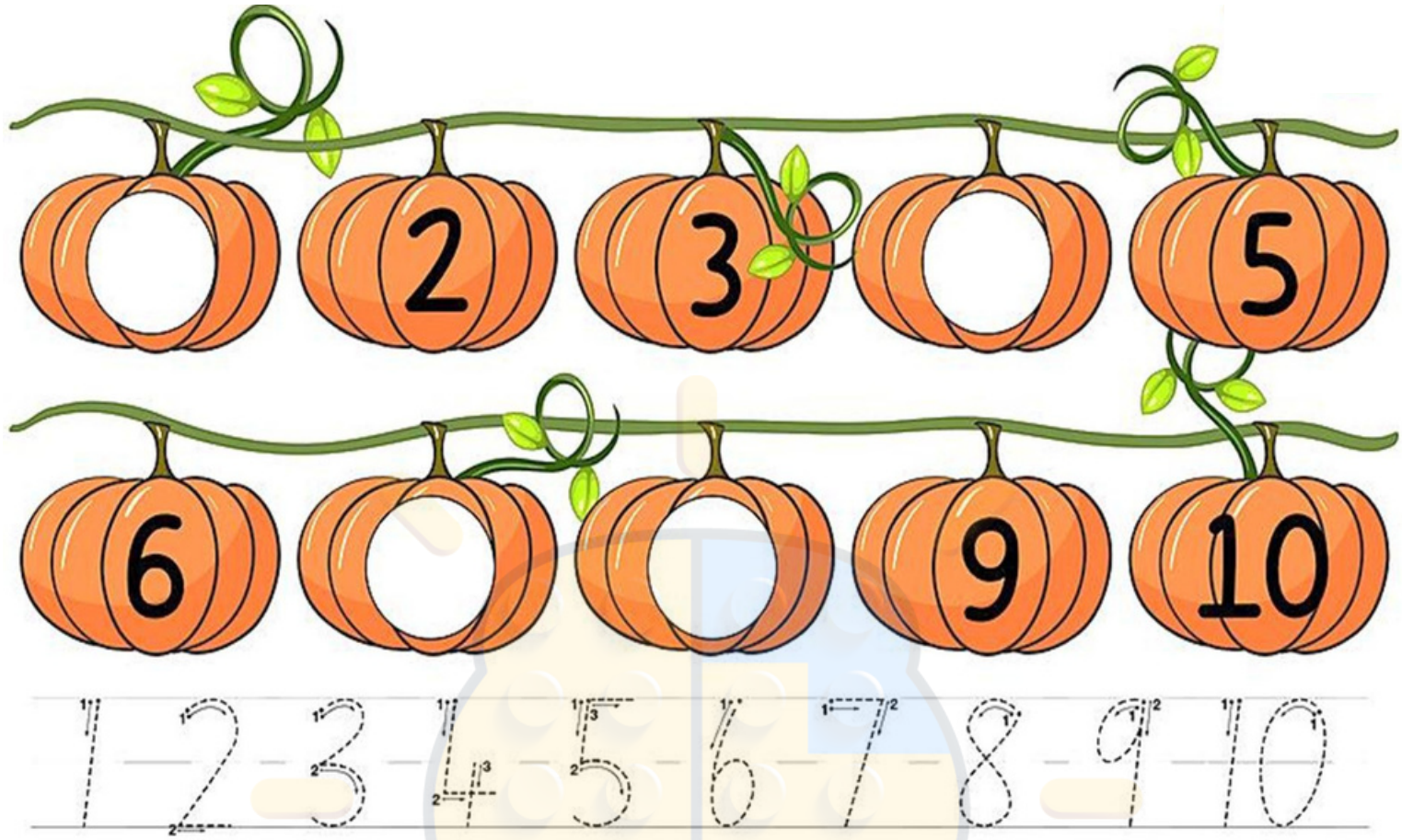
2
3
5
6
9
10
1 2 3 4 5 6 7 8 9 10

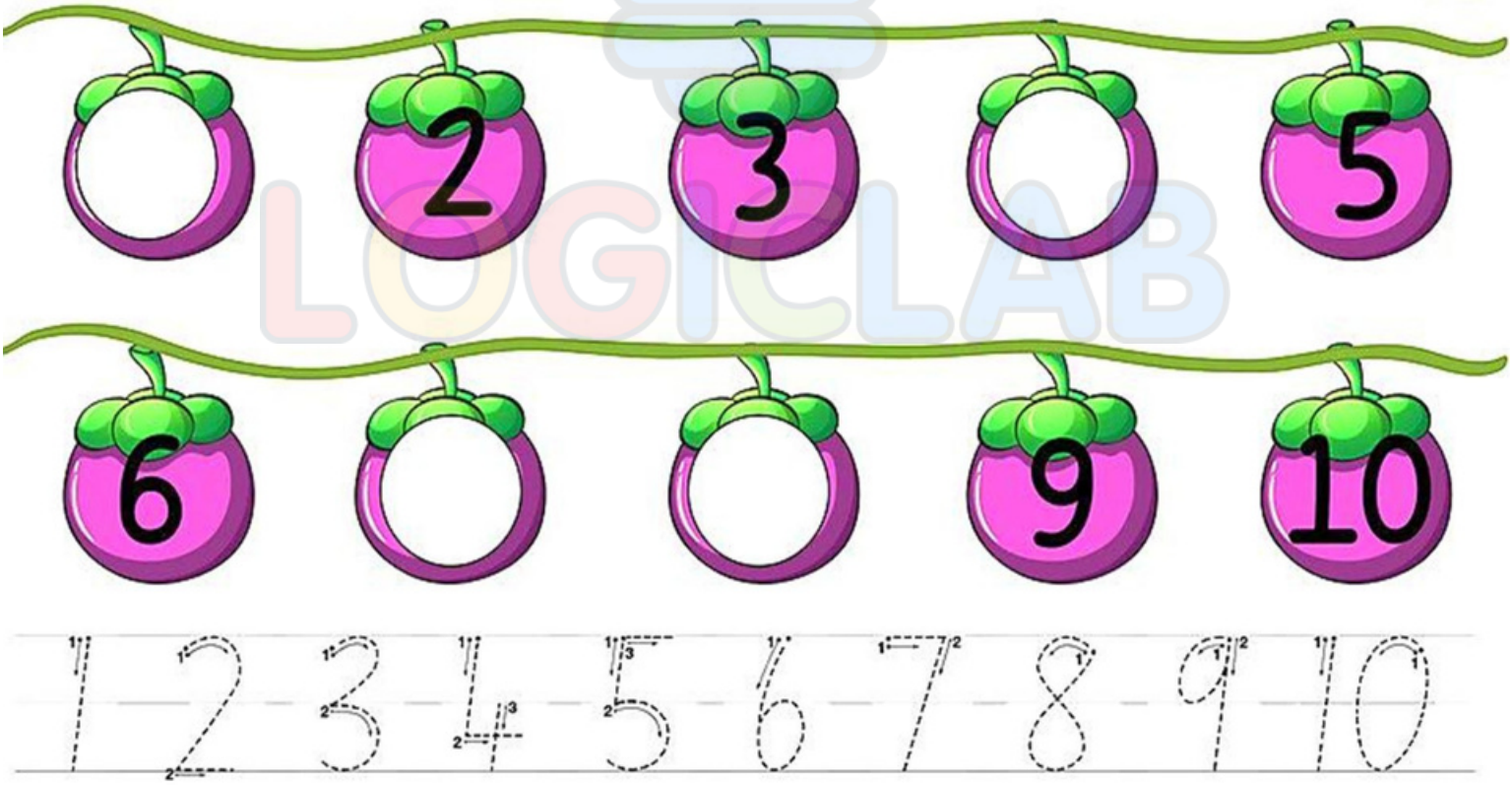
2
3
5
6
9
10
1 2 3 4 5 6 7 8 9 10

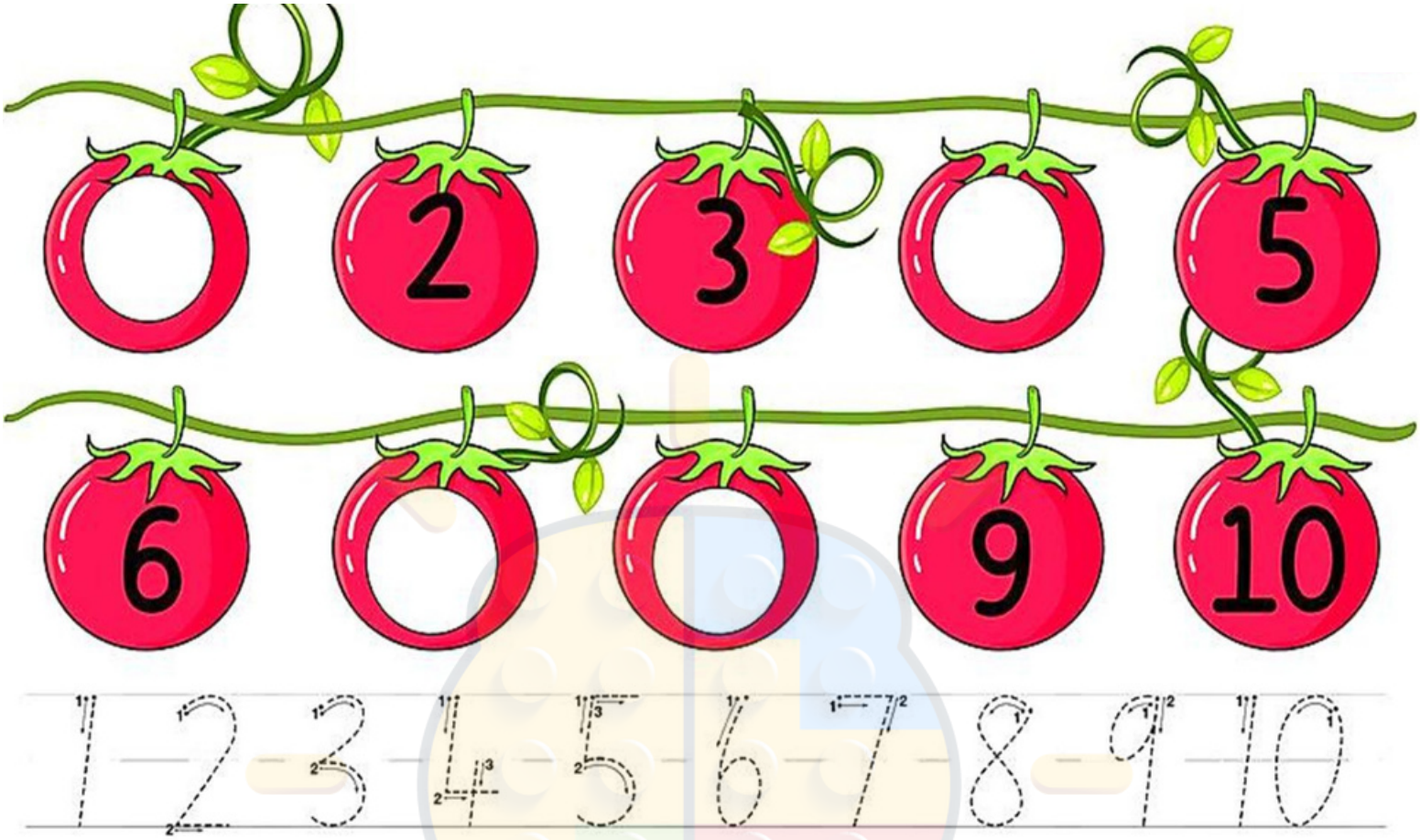

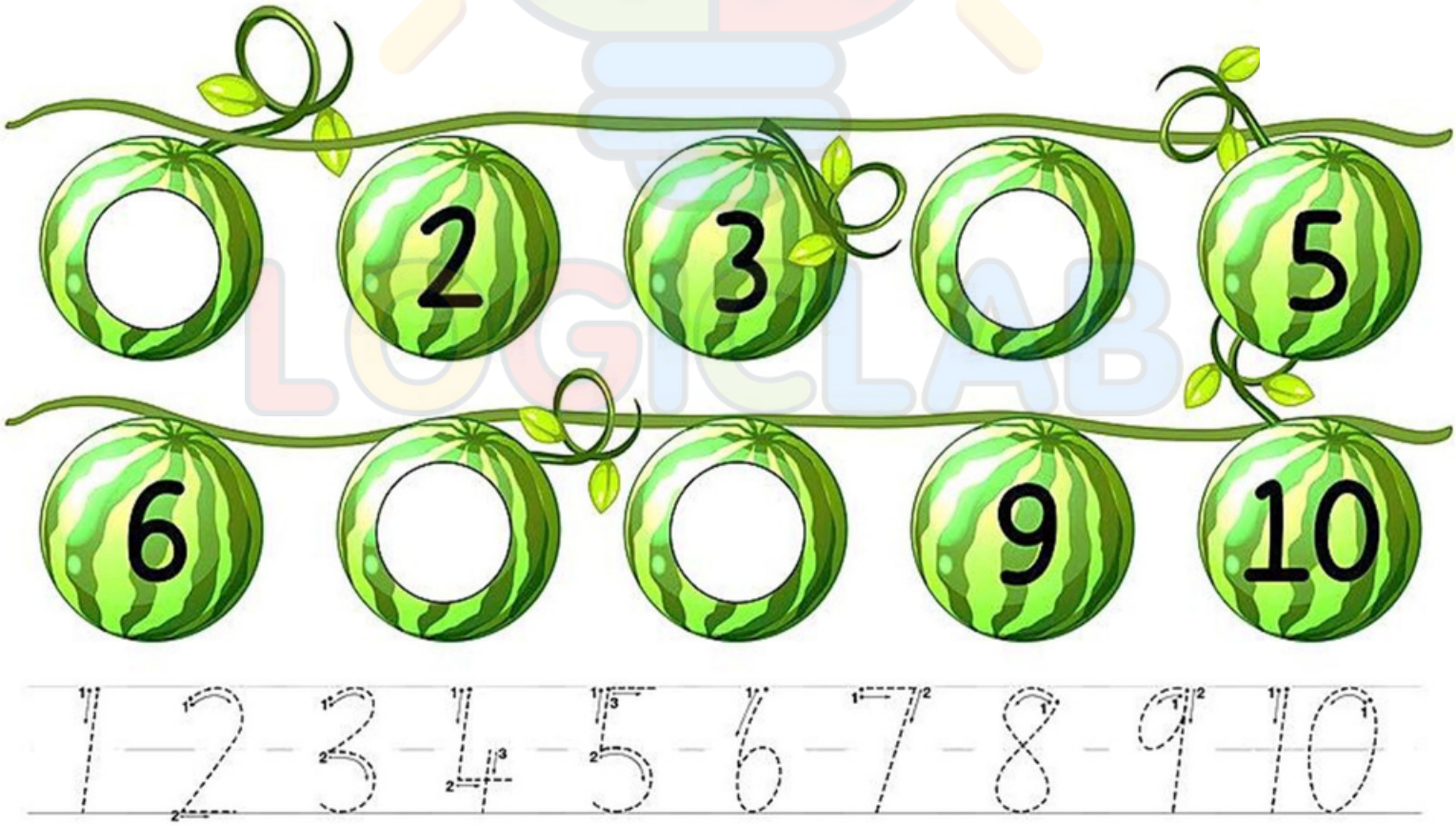

2
3
5
6
9
10
1 2 3 4 5 6 7 8 9 10

2
3
5
6
9
10
1 2 3 4 5 6 7 8 9 10

Bé hãy đếm đồ vật dưới đây và điền số vào ô trống nhé!

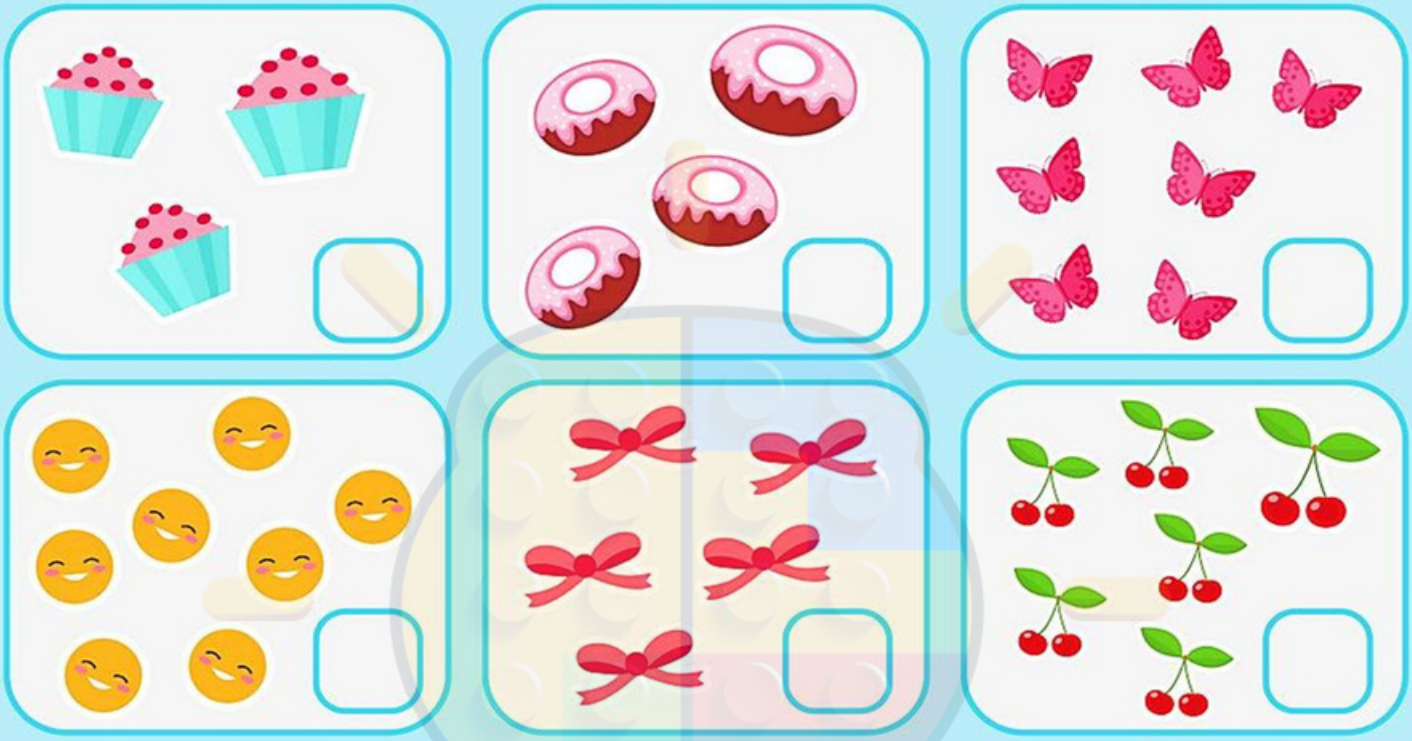

Bé hãy đếm đồ vật dưới đây và điền số vào ô trống nhé!

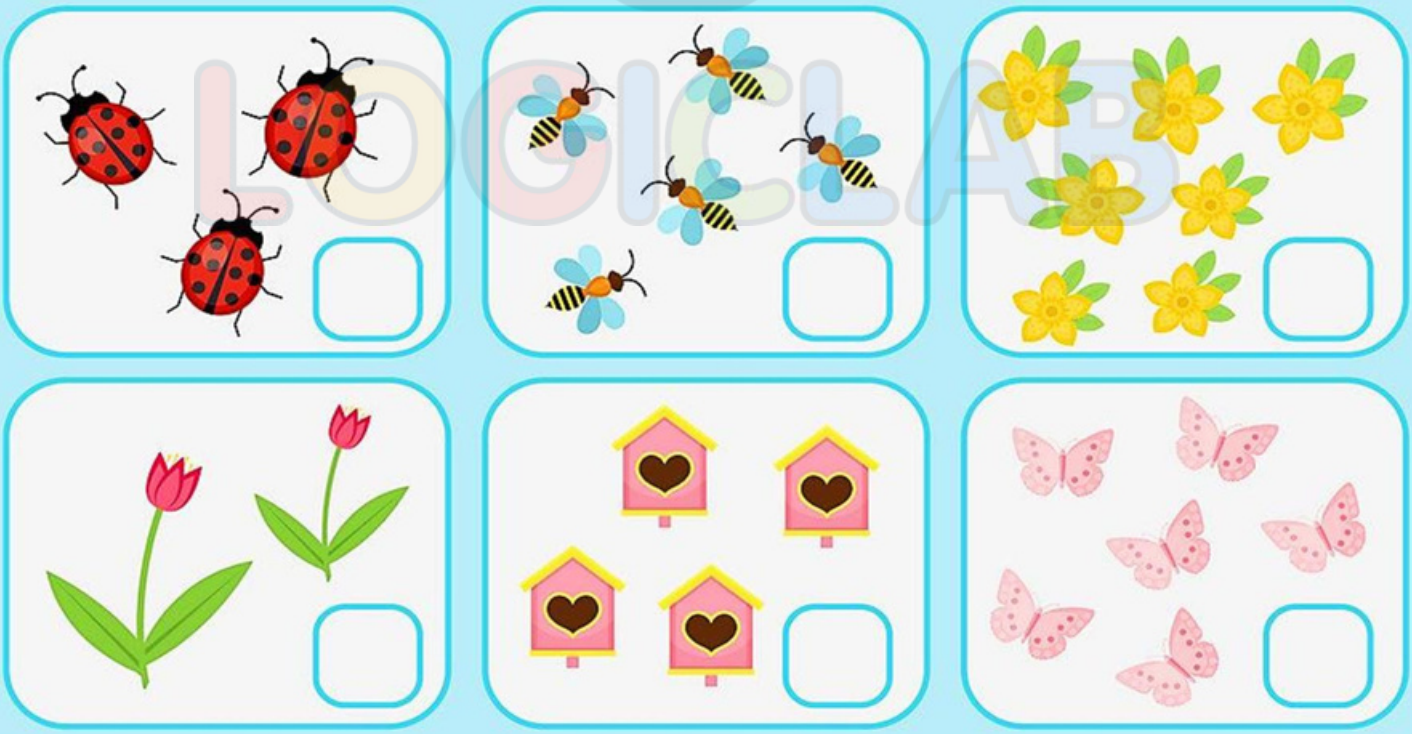

Bé hãy đếm đồ vật dưới đây và điền số vào ô trống nhé!

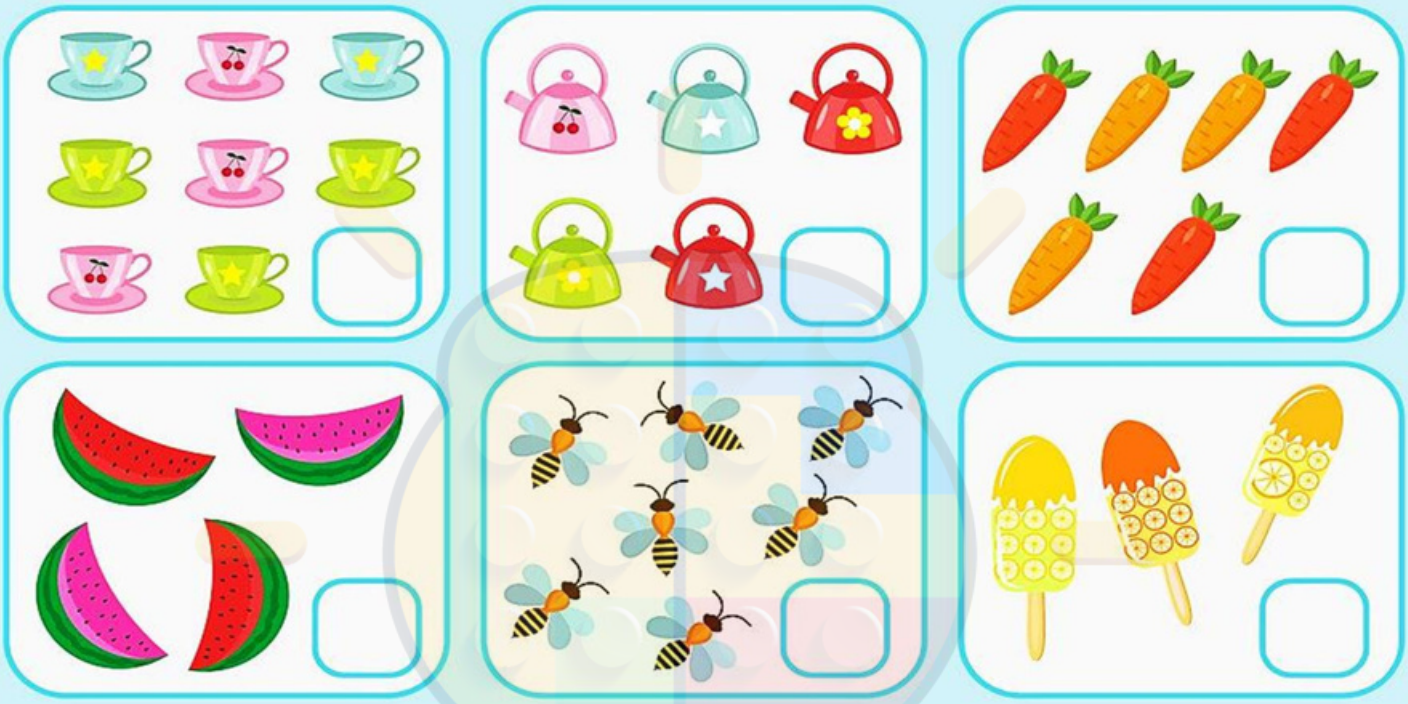

Bé hãy đếm đồ vật dưới đây và điền số vào ô trống nhé!

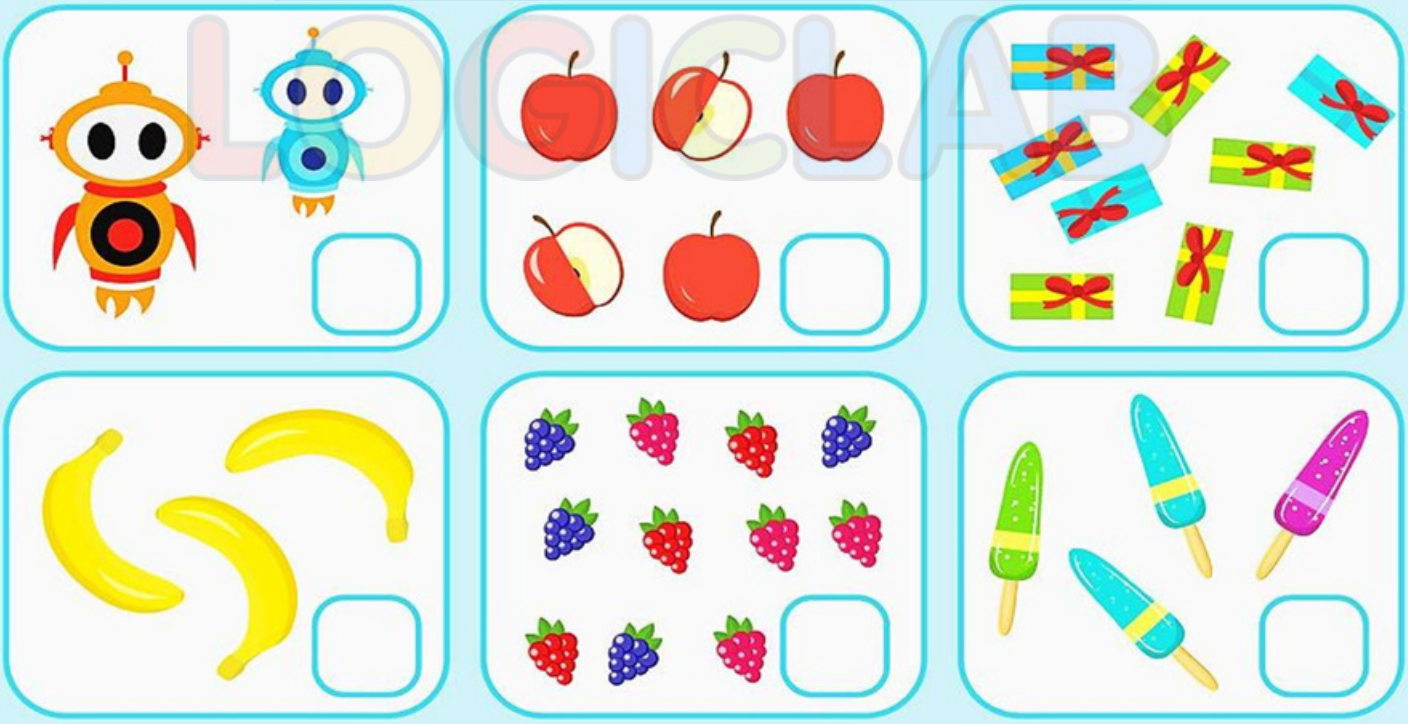

Bé hãy đếm số lượng đồ vật dưới đây và khoanh tròn vào đáp án đúng.

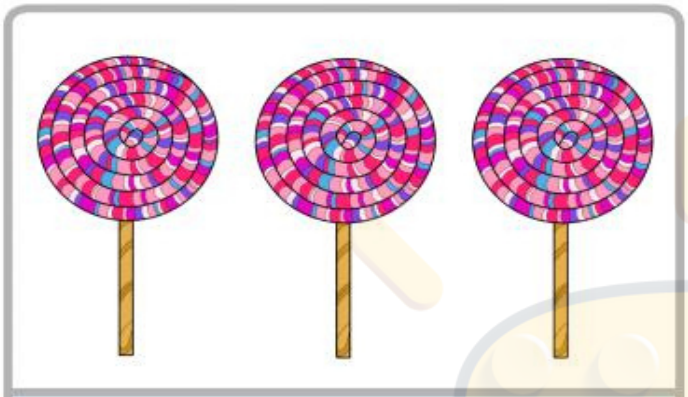

1 2 3 4 5

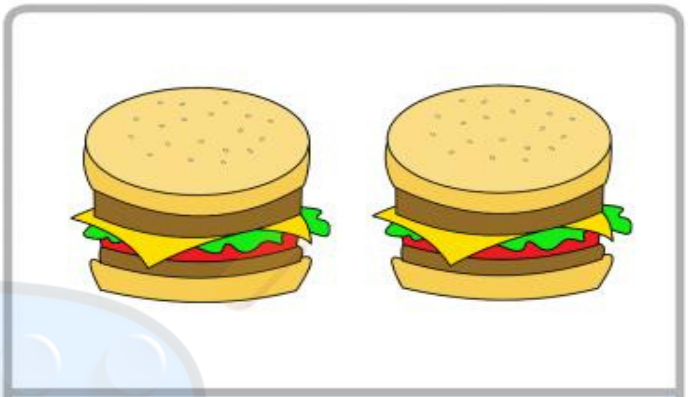

1 2 3 4 5

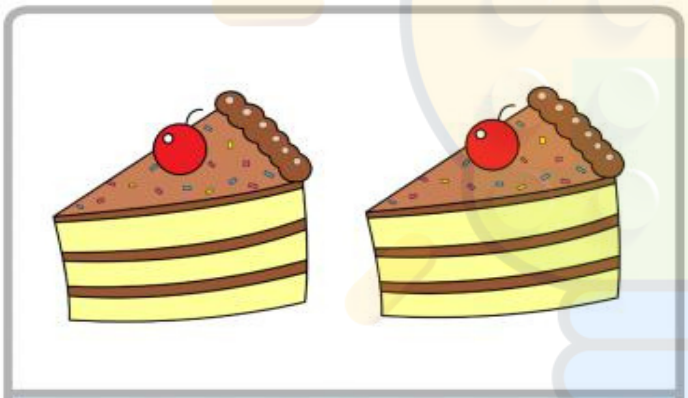

1 2 3 4 5

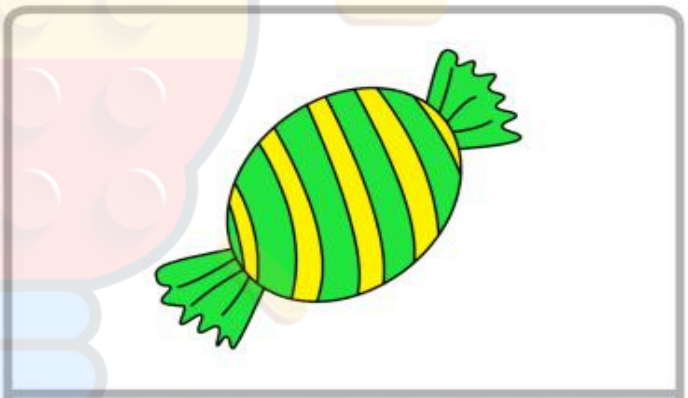

1 2 3 4 5

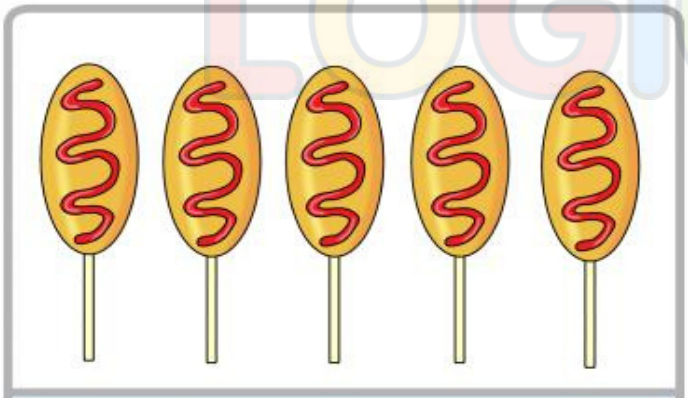

1 2 3 4 5

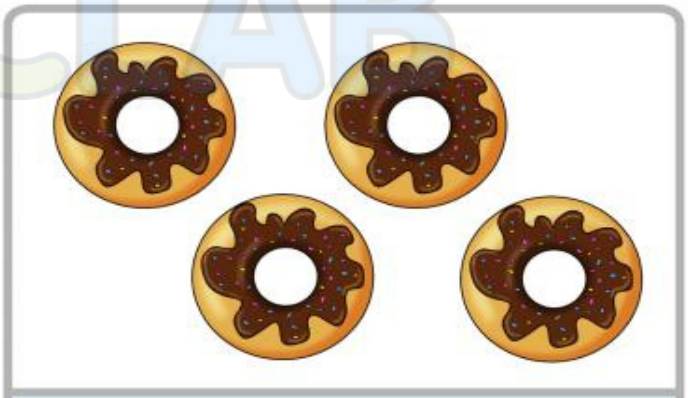

1 2 3 4 5

LOGICLAB

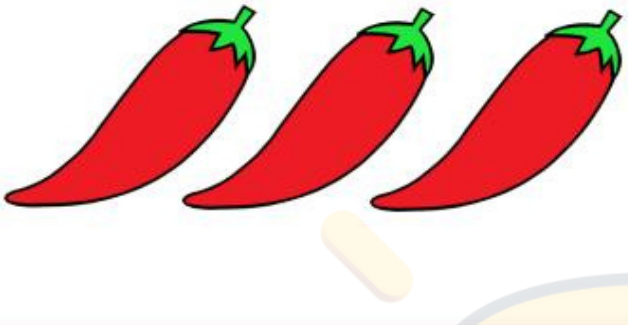

1 2 3 4 5

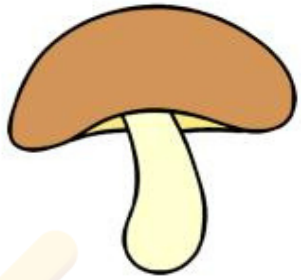

1 2 3 4 5

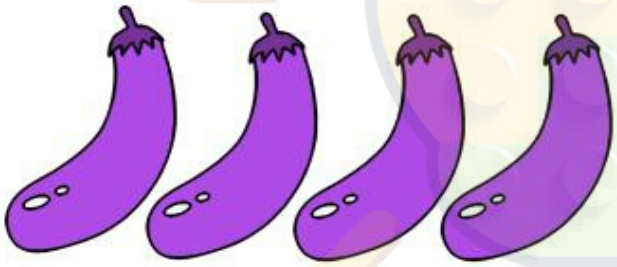

1 2 3 4 5

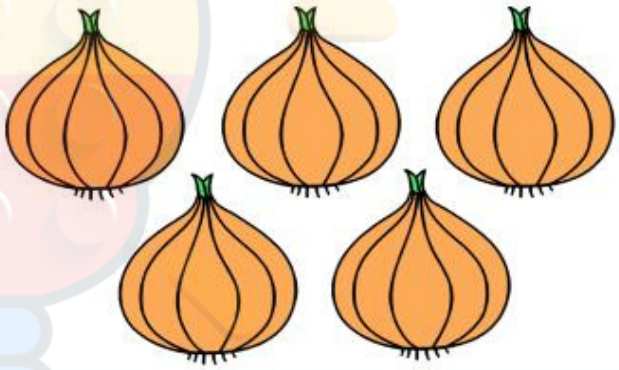

1 2 3 4 5

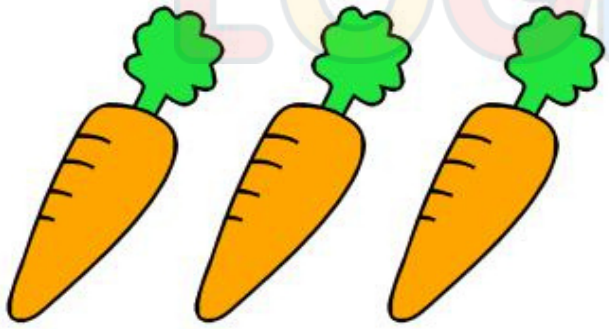

1 2 3 4 5

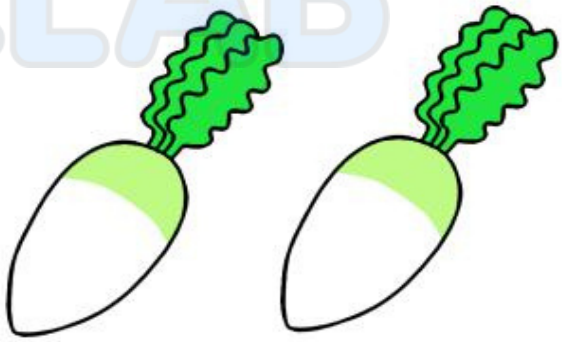

1 2 3 4 5

LOGICLAB

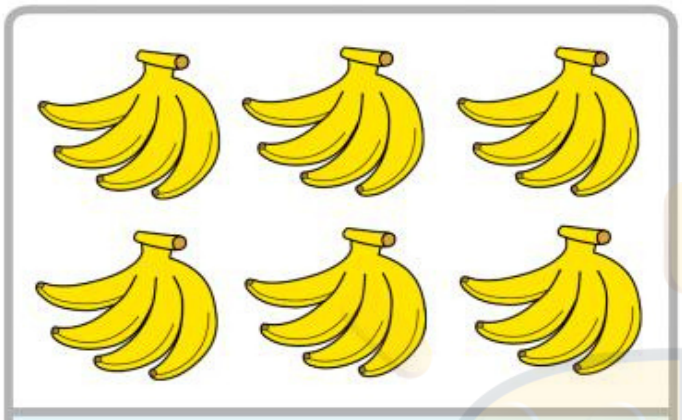

6 7 8 9 10

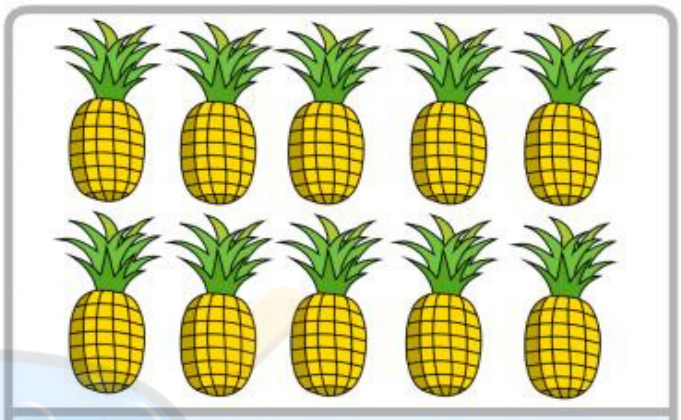

6 7 8 9 10

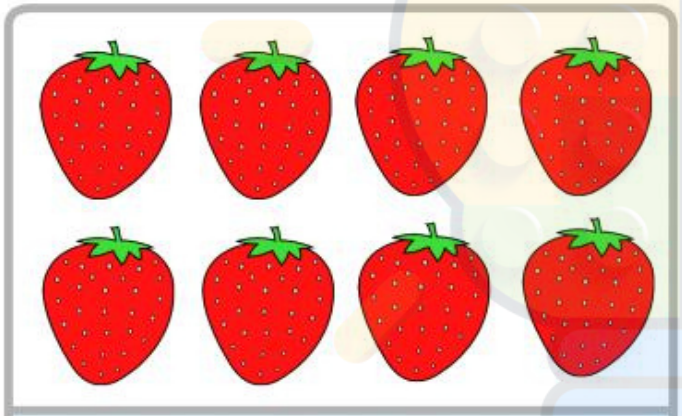

6 7 8 9 10

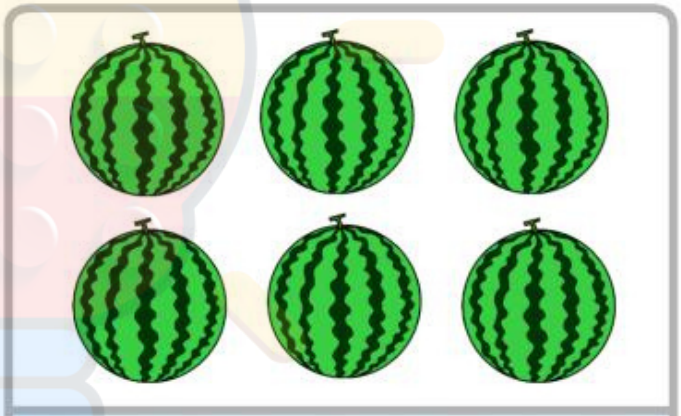

6 7 8 9 10

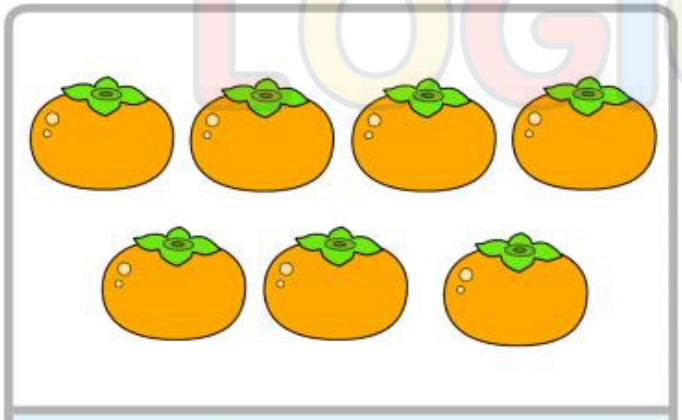

6 7 8 9 10

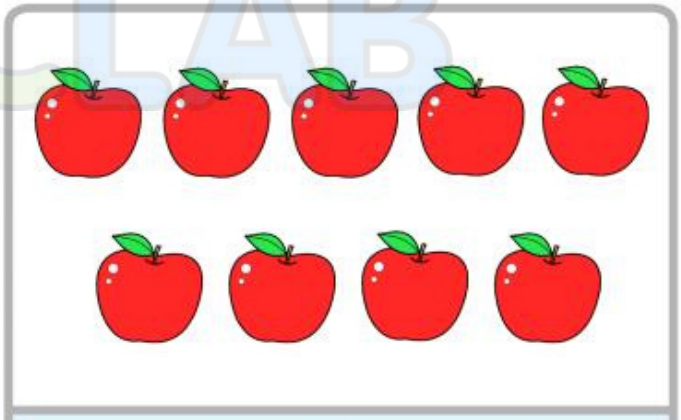

6 7 8 9 10

LOGICLAB

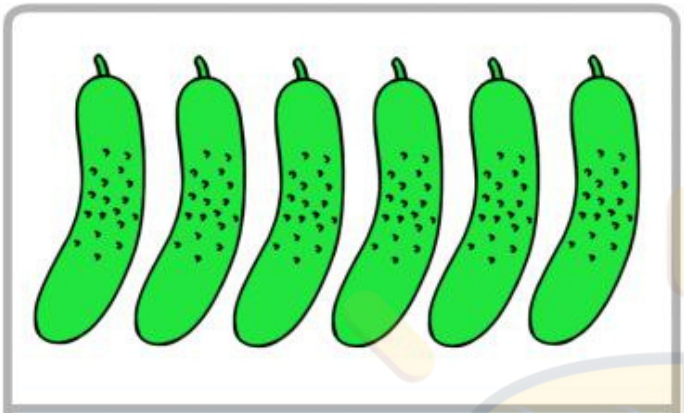

6 7 8 9 10

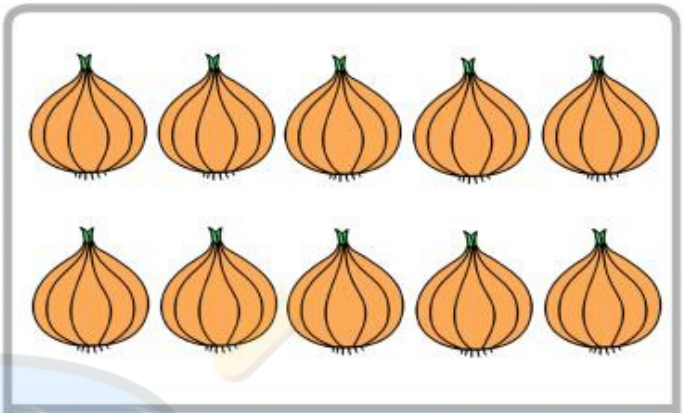

6 7 8 9 10

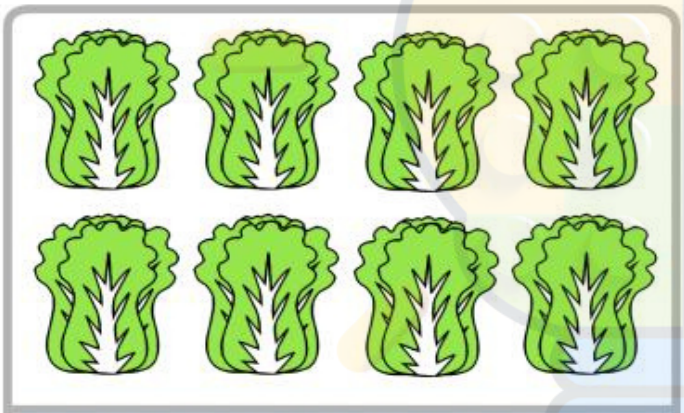

6 7 8 9 10

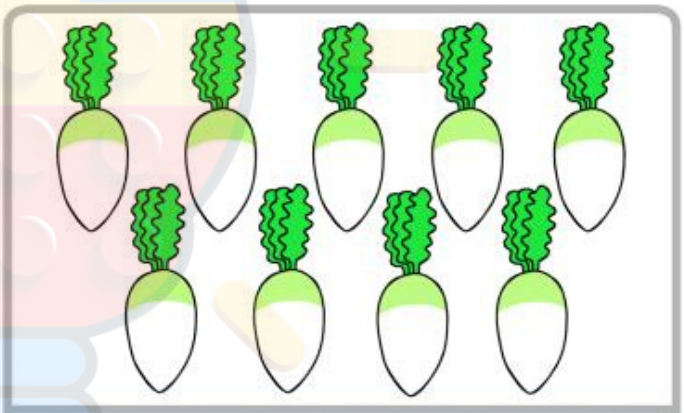

6 7 8 9 10

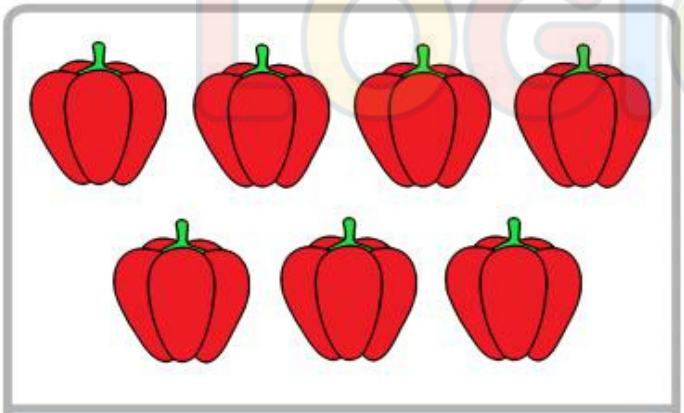

6 7 8 9 10

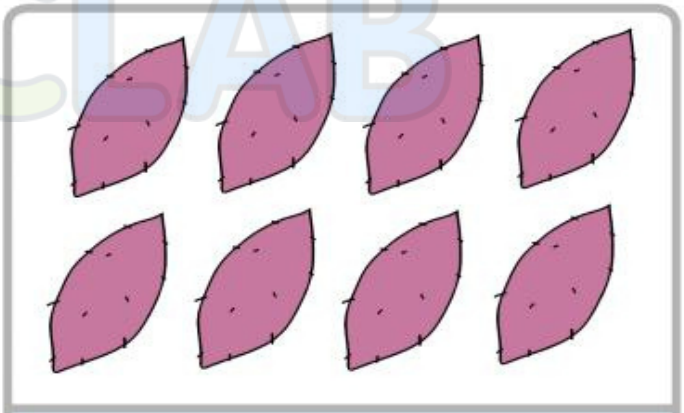

6 7 8 9 10

LOGICLAB

Bé làm quen các số từ 11 đến 20

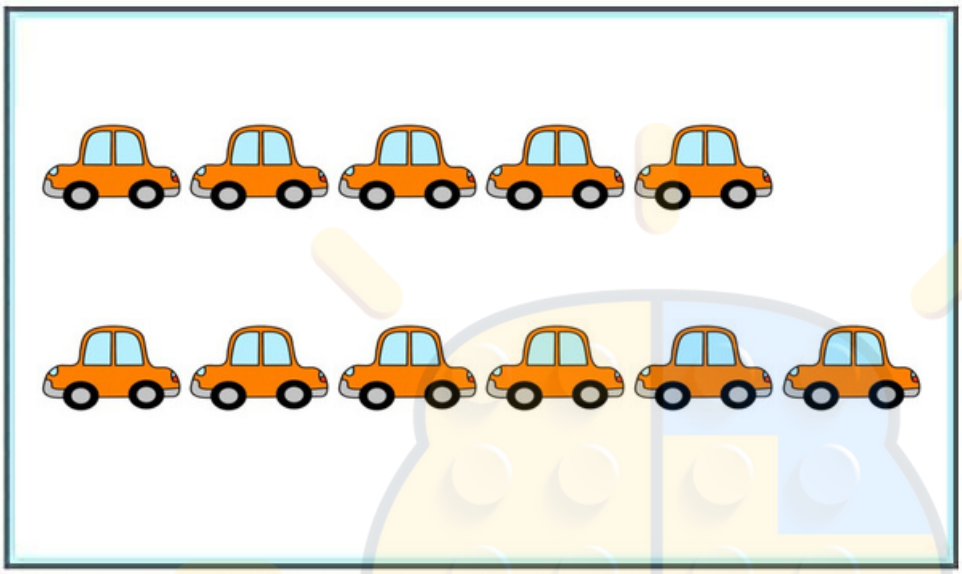

Hàng trên	Hàng dưới

Tổng

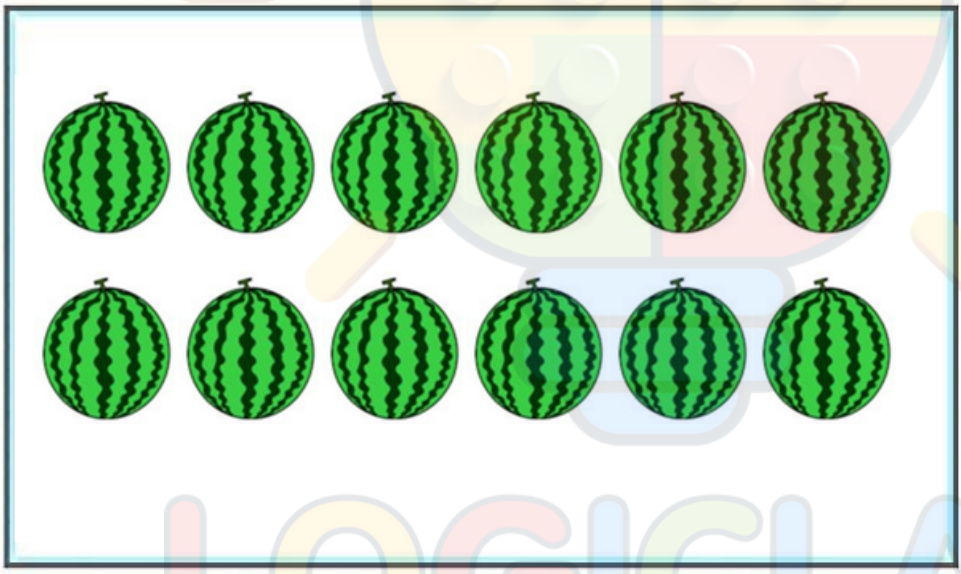

Hàng trên	Hàng dưới

Tổng

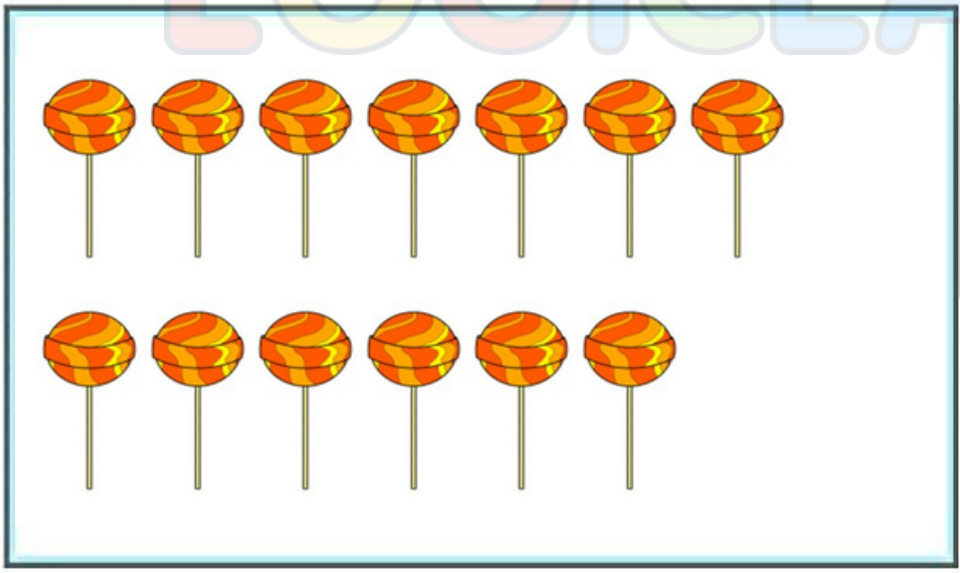

Hàng trên	Hàng dưới

Tổng

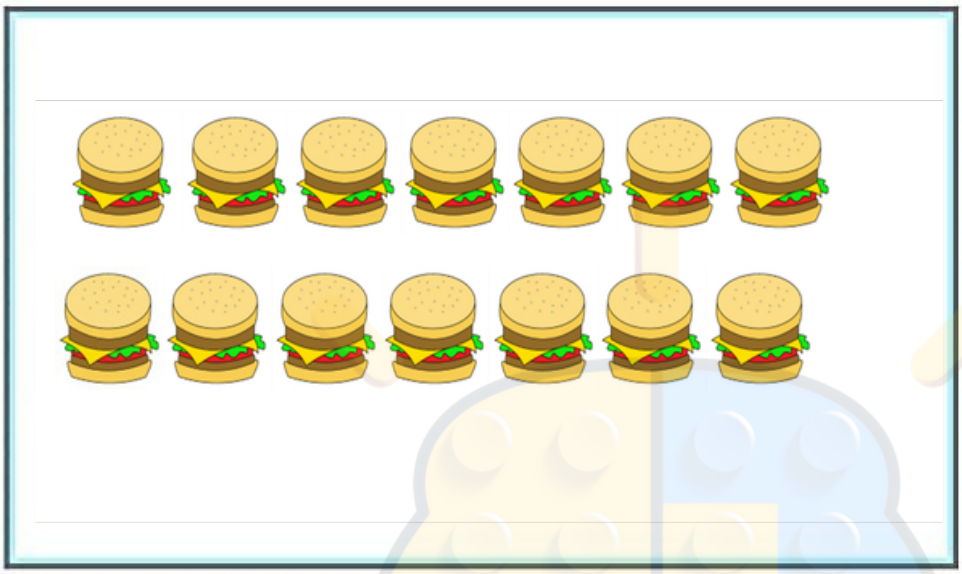

Hàng trên	Hàng dưới

Tổng

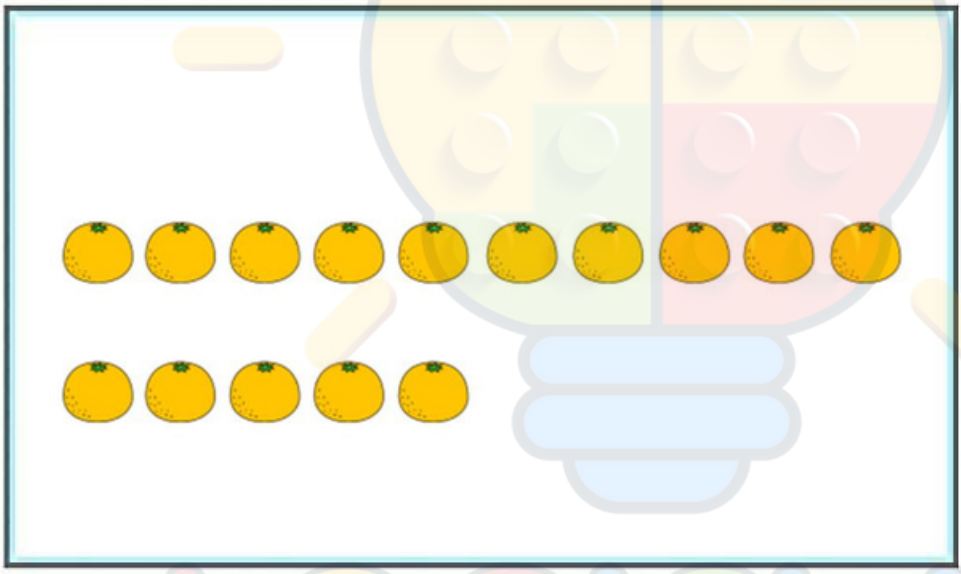

Hàng trên	Hàng dưới

Tổng

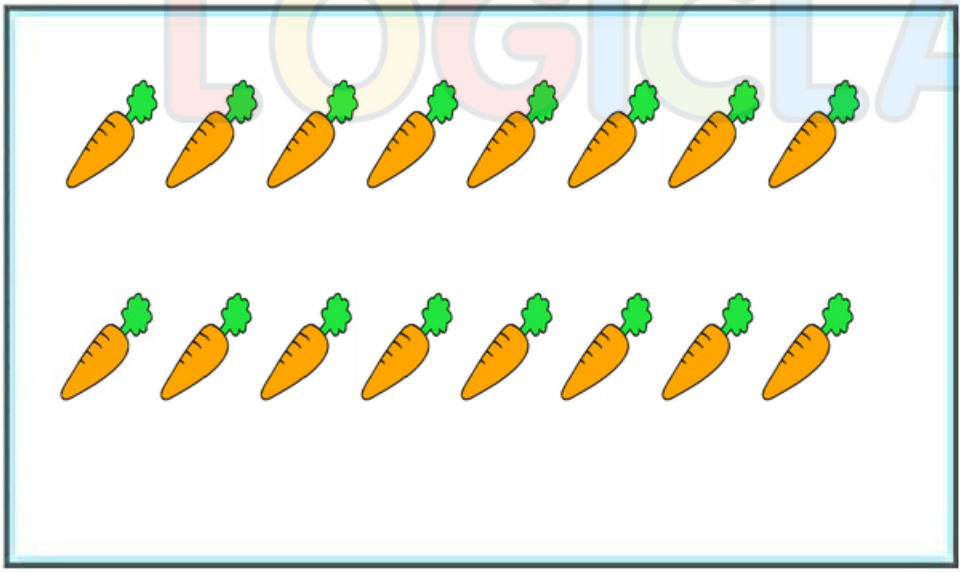

Hàng trên	Hàng dưới

Tổng

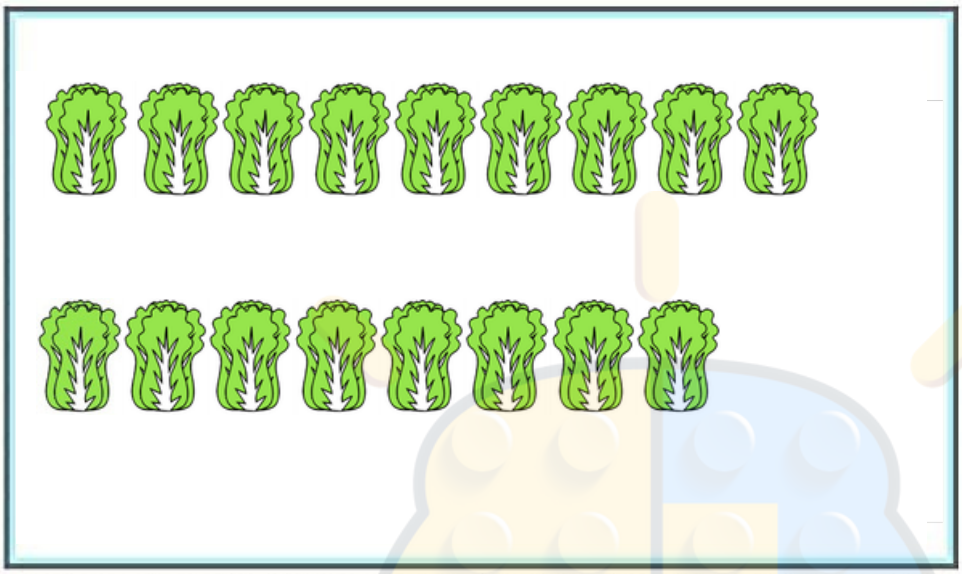

Hàng trên	Hàng dưới

Tổng

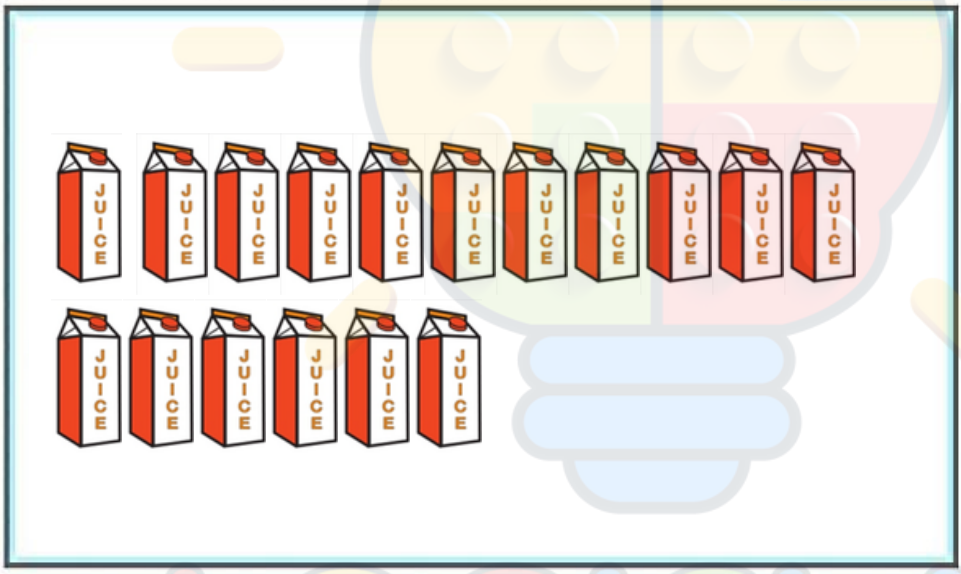

Hàng trên	Hàng dưới

Tổng

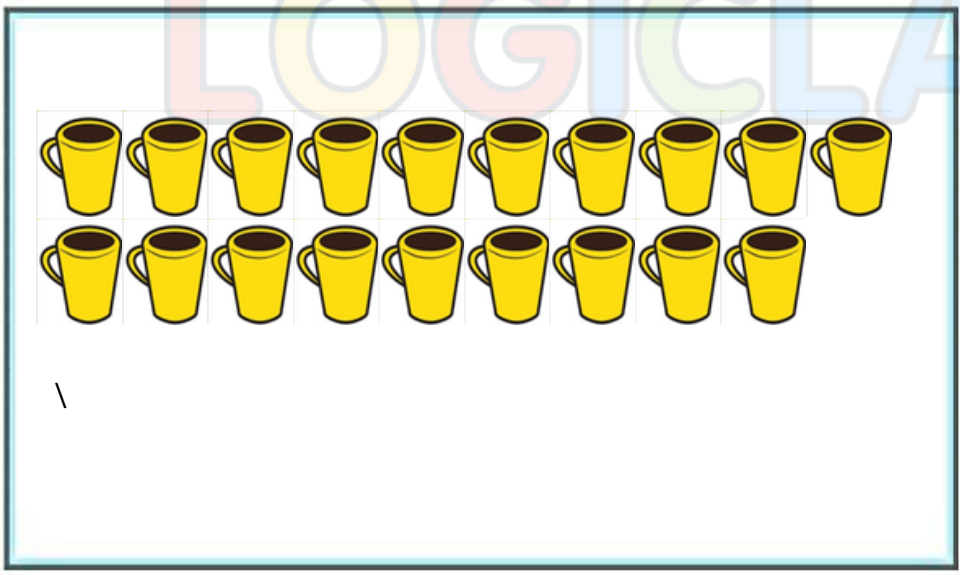

Hàng trên	Hàng dưới

Tổng

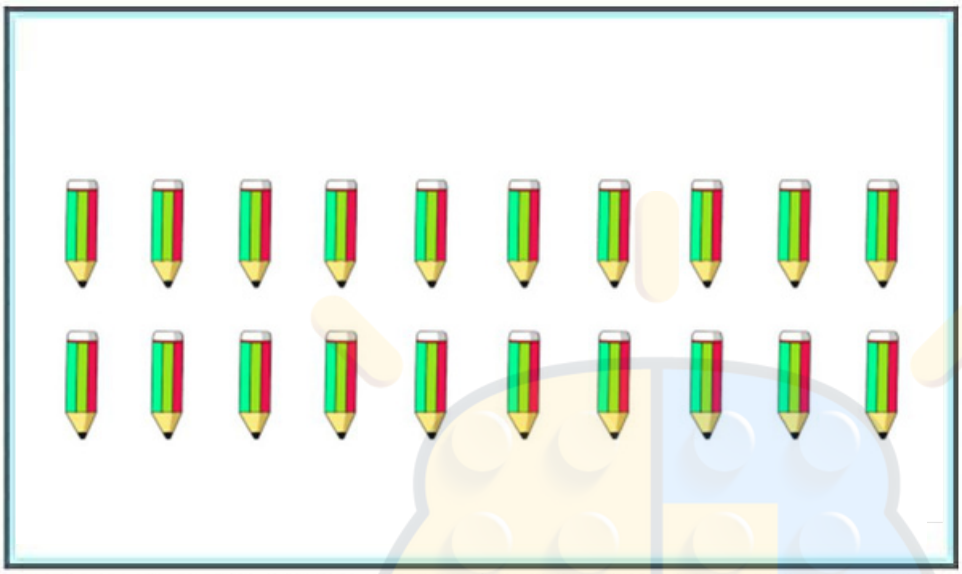

Hàng trên	*Hàng dưới*

Tổng

Hàng trên *Hàng dưới*

Tổng

Hàng trên *Hàng dưới*

\ *Tổng*

Bé hãy đếm số lượng đồ vật dưới đây và khoanh tròn đáp án đúng nhé!

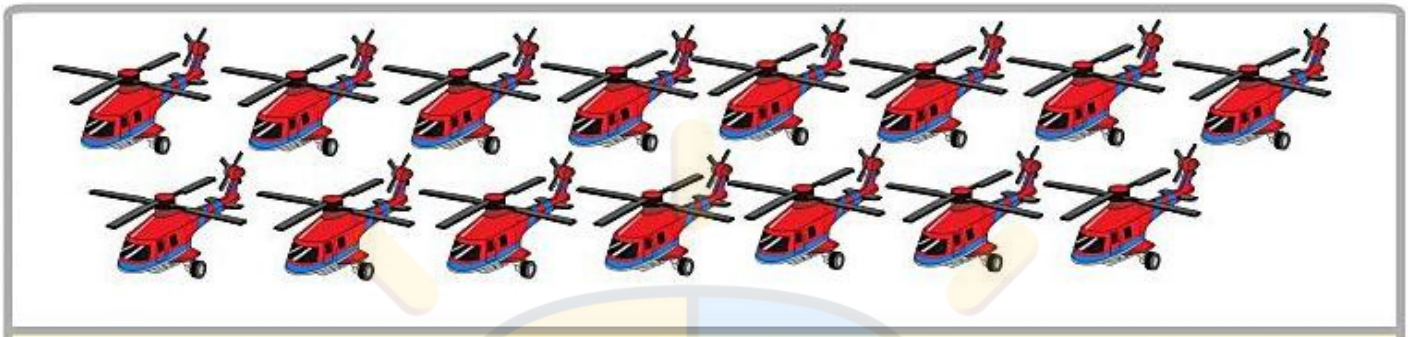

11 12 13 14 15 16 17 18 19 20

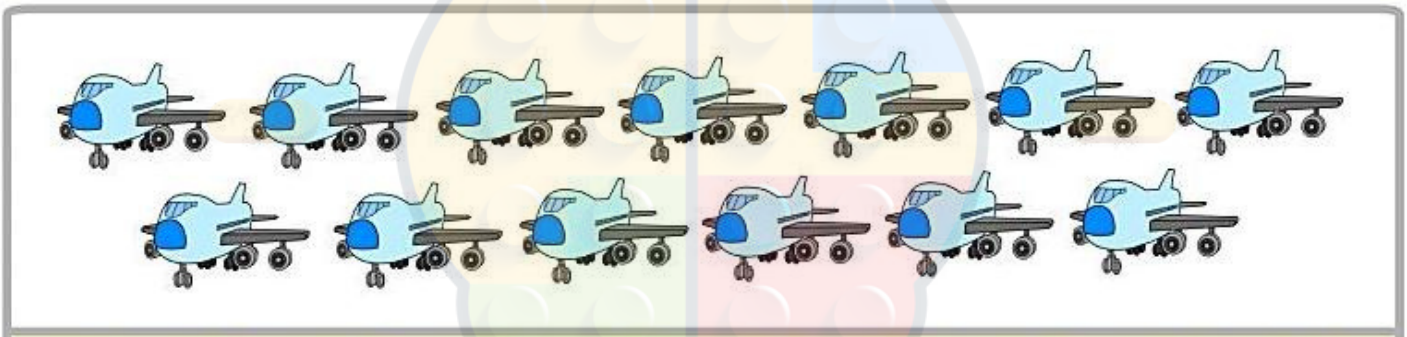

11 12 13 14 15 16 17 18 19 20

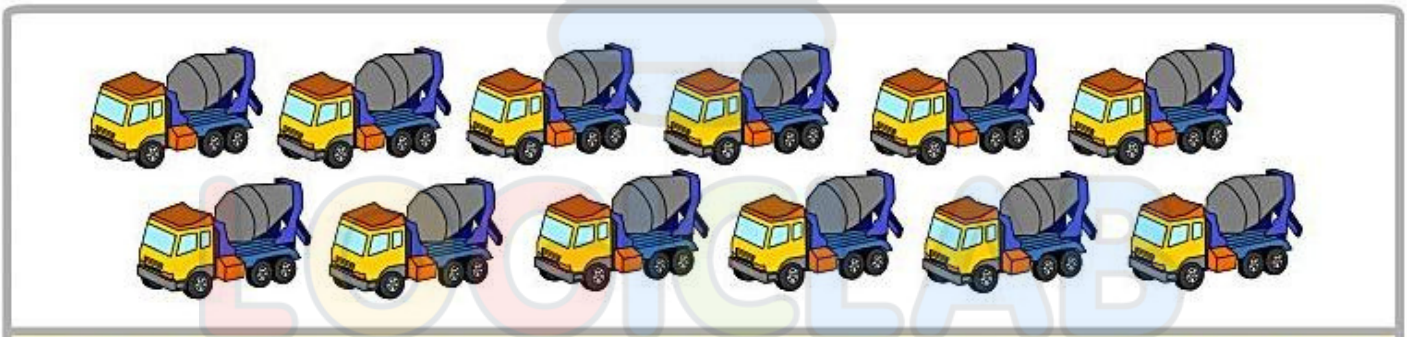

11 12 13 14 15 16 17 18 19 20

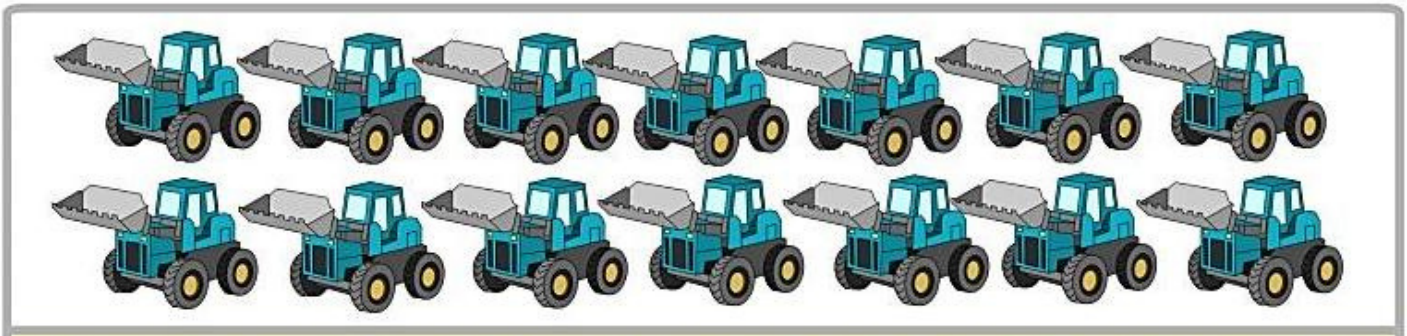

11 12 13 14 15 16 17 18 19 20

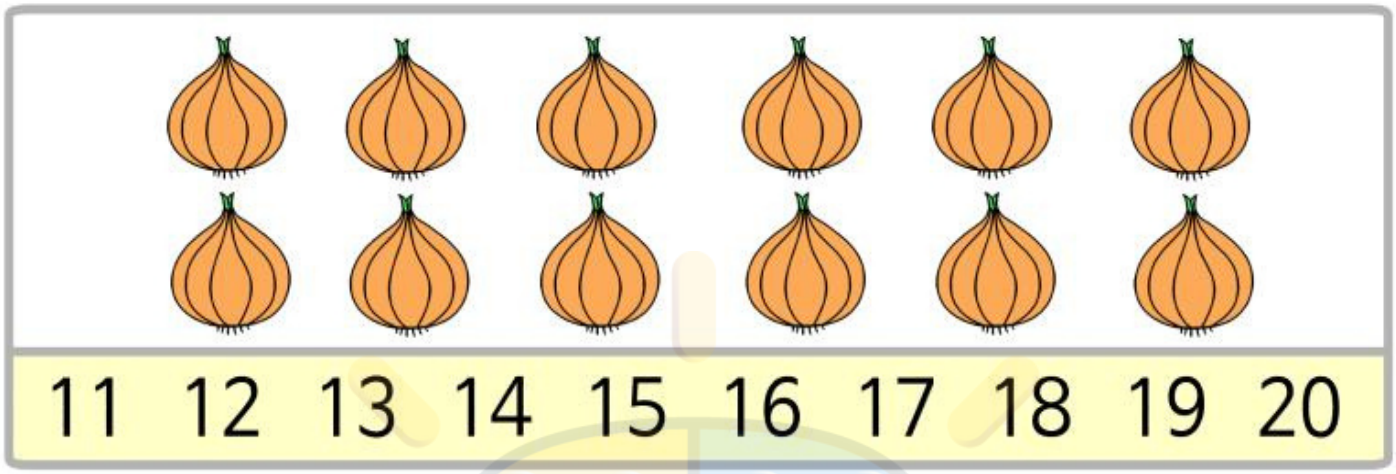
11 12 13 14 15 16 17 18 19 20

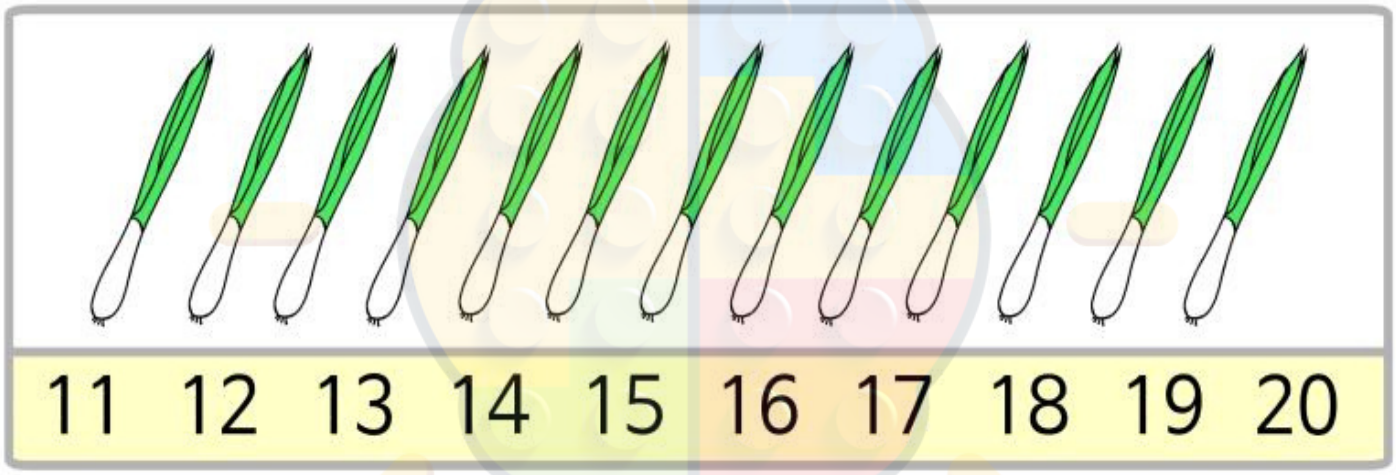
11 12 13 14 15 16 17 18 19 20

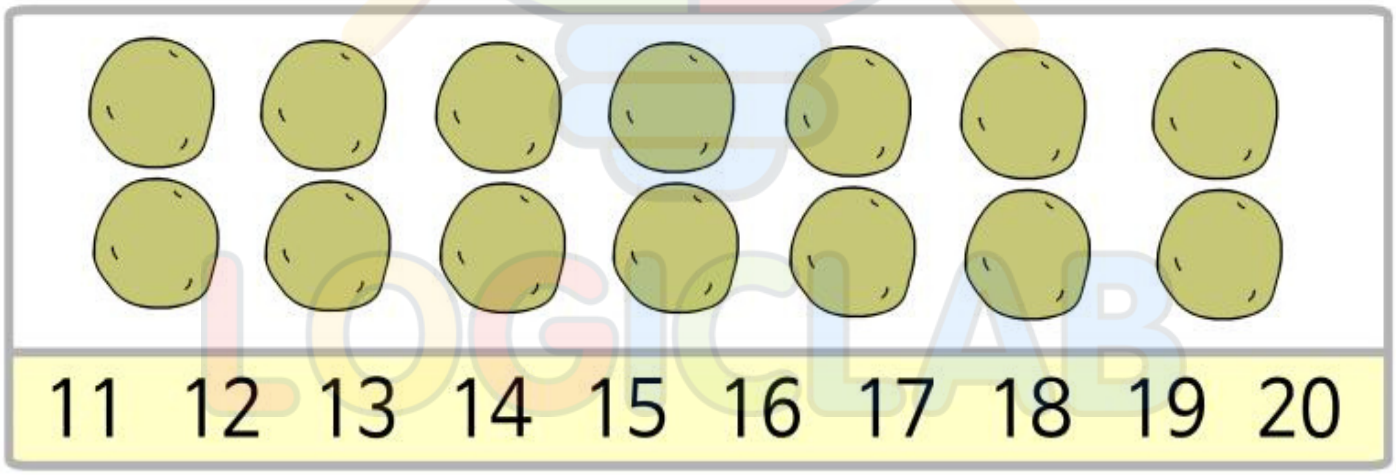
11 12 13 14 15 16 17 18 19 20

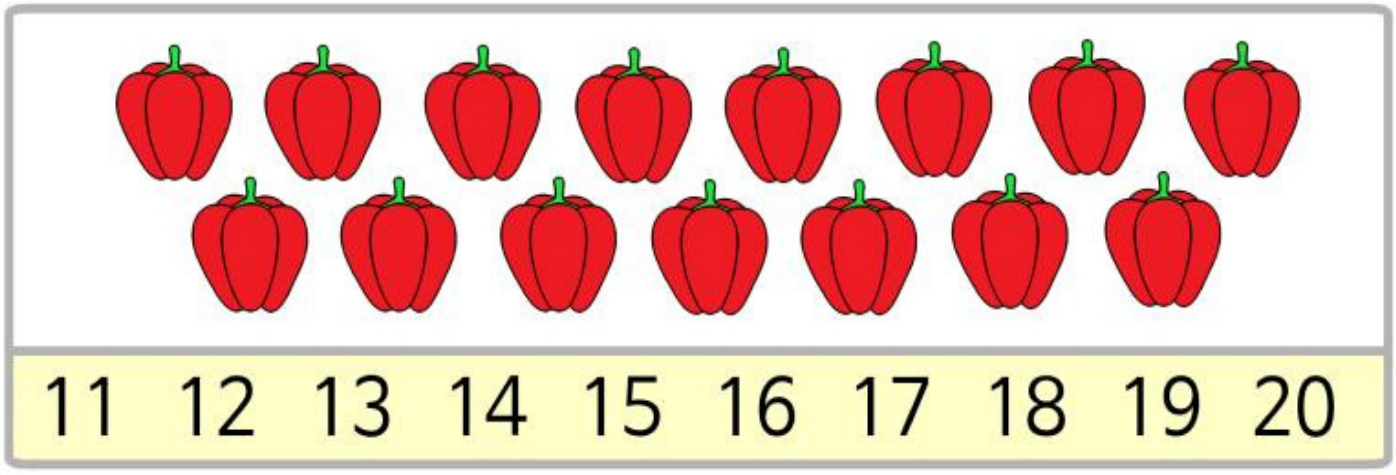
11 12 13 14 15 16 17 18 19 20

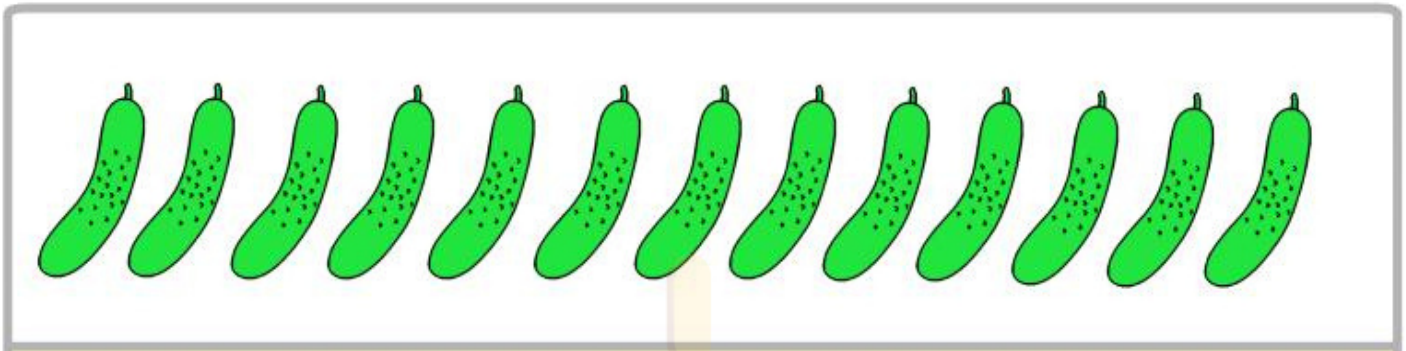

11 12 13 14 15 16 17 18 19 20

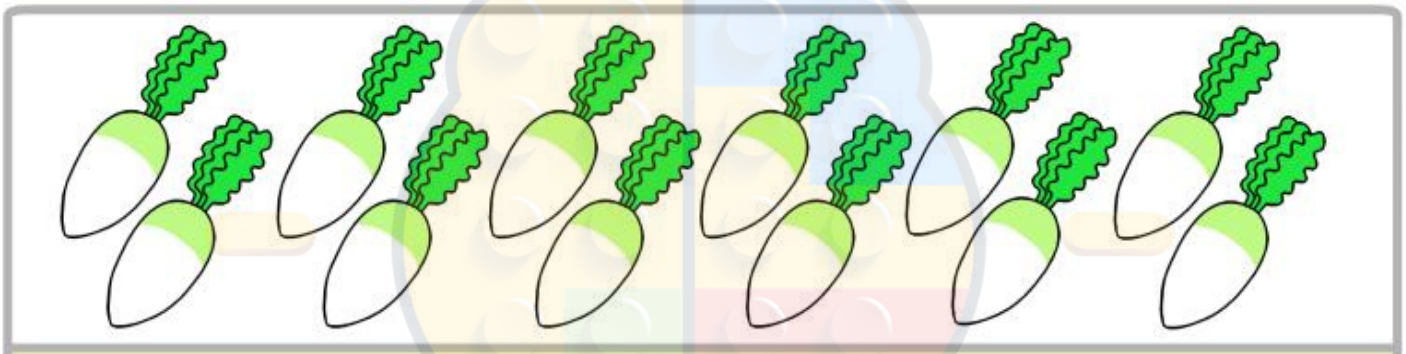

11 12 13 14 15 16 17 18 19 20

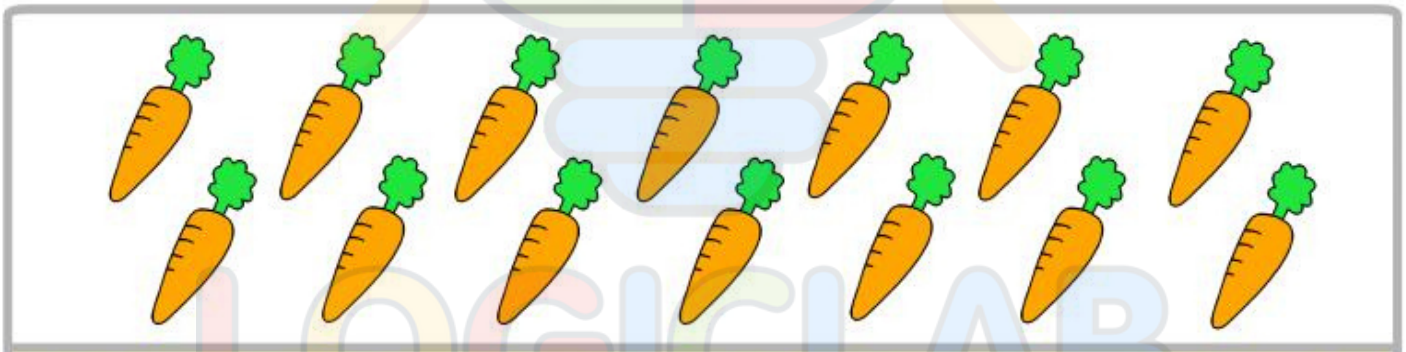

11 12 13 14 15 16 17 18 19 20

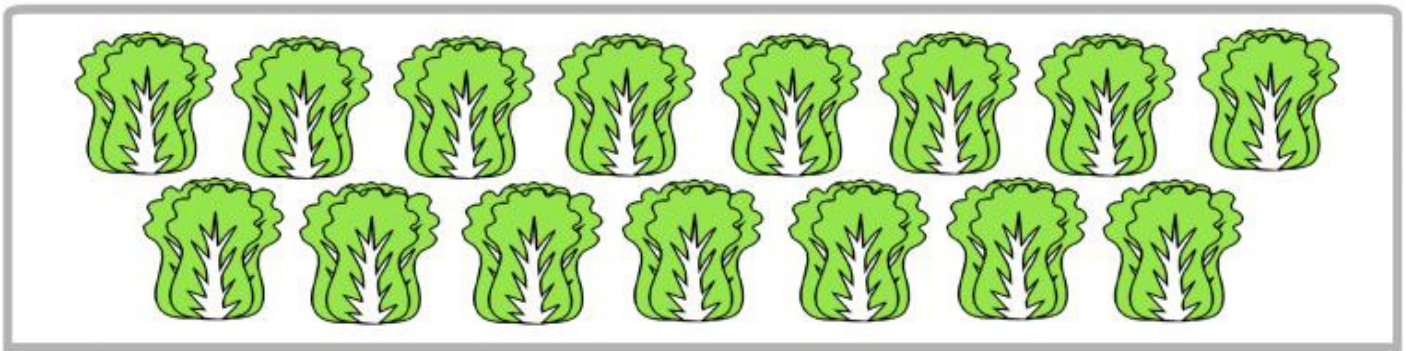

11 12 13 14 15 16 17 18 19 20

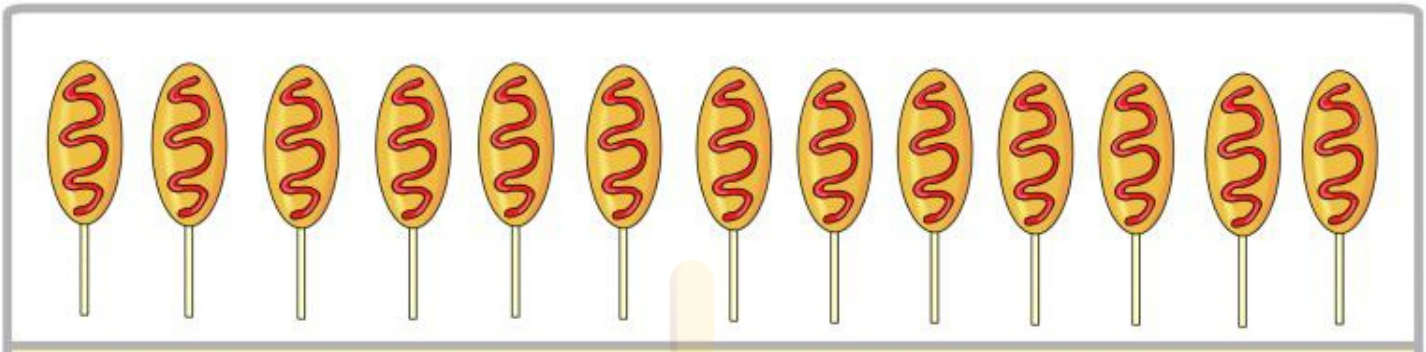

11 12 13 14 15 16 17 18 19 20

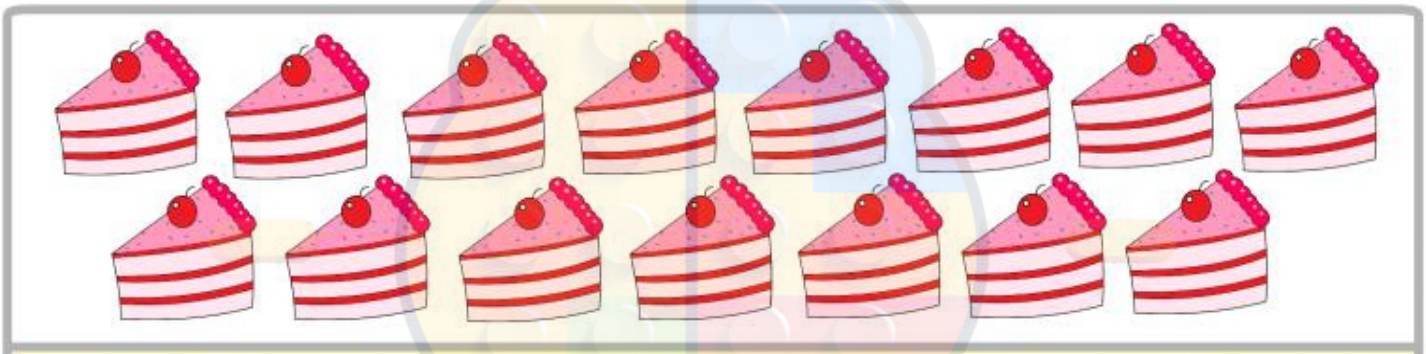

11 12 13 14 15 16 17 18 19 20

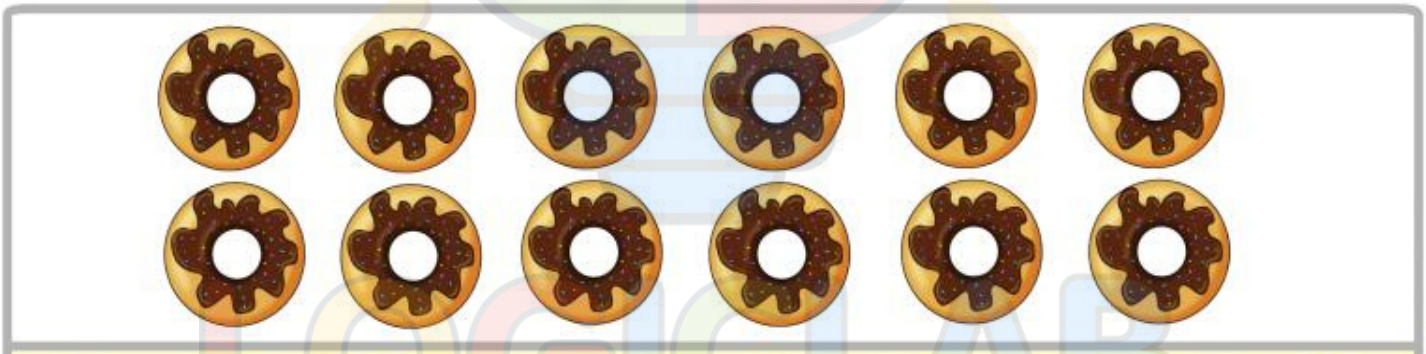

11 12 13 14 15 16 17 18 19 20

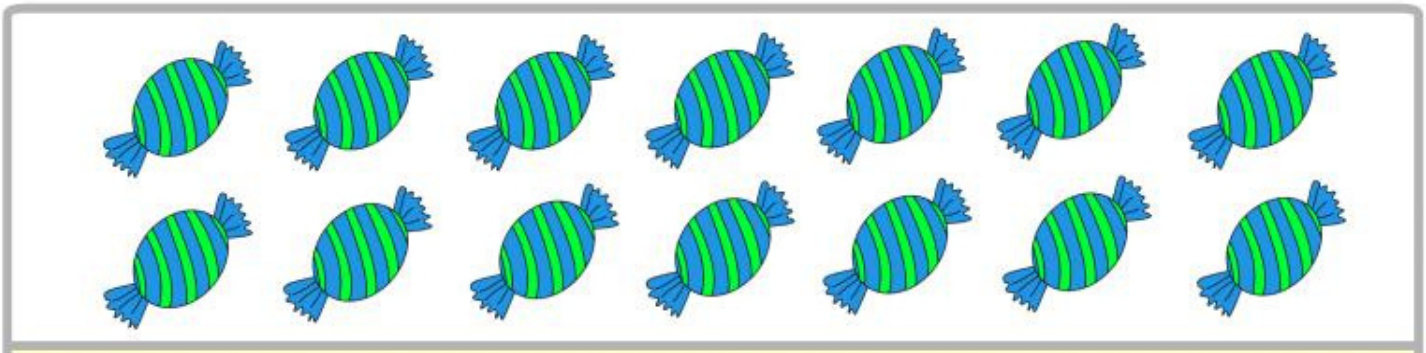

11 12 13 14 15 16 17 18 19 20

Hy vọng những tài liệu bài tập này giúp phụ huynh cùng chơi và học với con.

Mỗi đứa trẻ đều có tư duy và sự phát triển khác nhau nên bố mẹ hãy đồng hành cùng con trong việc học một cách tự nhiên nhất, đừng bắt ép con học khi mà con không muốn.

Cùng Logic Lab kiến tạo môi trường học tập HẠNH PHÚC cho con!

Logic Lab là trung tâm tiên phong tại Việt Nam trong việc phát triển tư duy logic thông qua STEAM LEGO® và Toán học.

- Chương trình được thiết kế riêng cho trẻ từ 3-11 tuổi, giúp con hình thành nền tảng vững vàng trước khi bước vào giai đoạn Tiểu học.
- Nội dung Chương trình Logic Lab bản quyền theo tiêu chuẩn Mỹ và Hàn Quốc, kết hợp giữa lý thuyết và trải nghiệm thực tế qua trò chơi và mô hình.
- Đội ngũ giáo viên có chuyên môn sư phạm, đào tạo bài bản cùng môi trường học tập sáng tạo, thân thiện và khơi gợi hững thú học tập